وزارة التربية
الإدارة العامة لمنطقة الأحمدي التعليمية
مدرسة هدية الابتدائية بنين

• وسائل الوحدة (١٠)

للصف الثاني

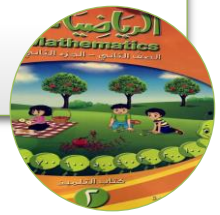

إعداد
• المعلمة : مشاعل القحطاني

إشراف
• رئيسة القسم : شيمة المطيري

• التقسيم بالتساوي(الأجزاء المتطابقة)

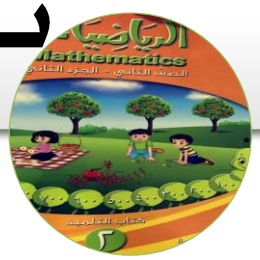

بند(١٠-١)

استخدم ألوانا مختلفة لتوضيح المجموعات المتساوية

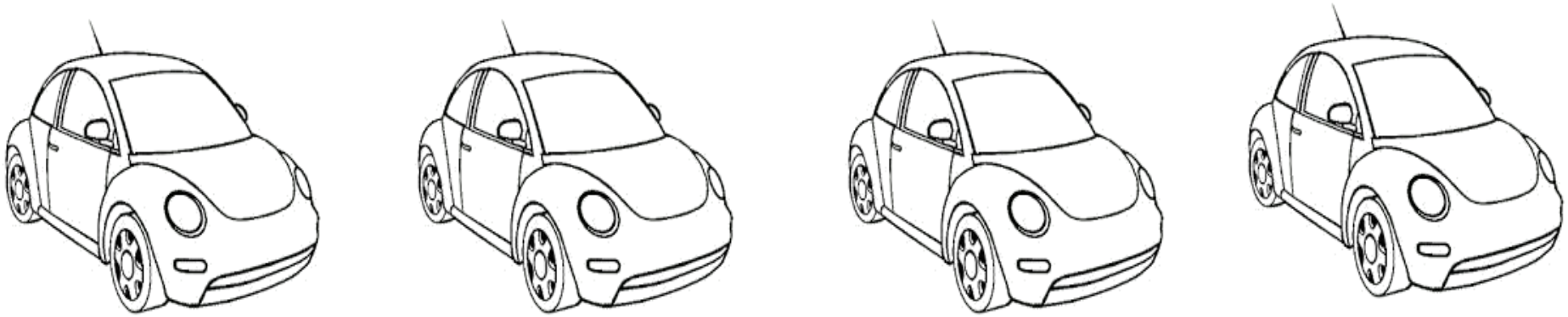

مجموعتان متساويتان

استخدم ألوانا مختلفة لتوضيح المجموعات المتساوية

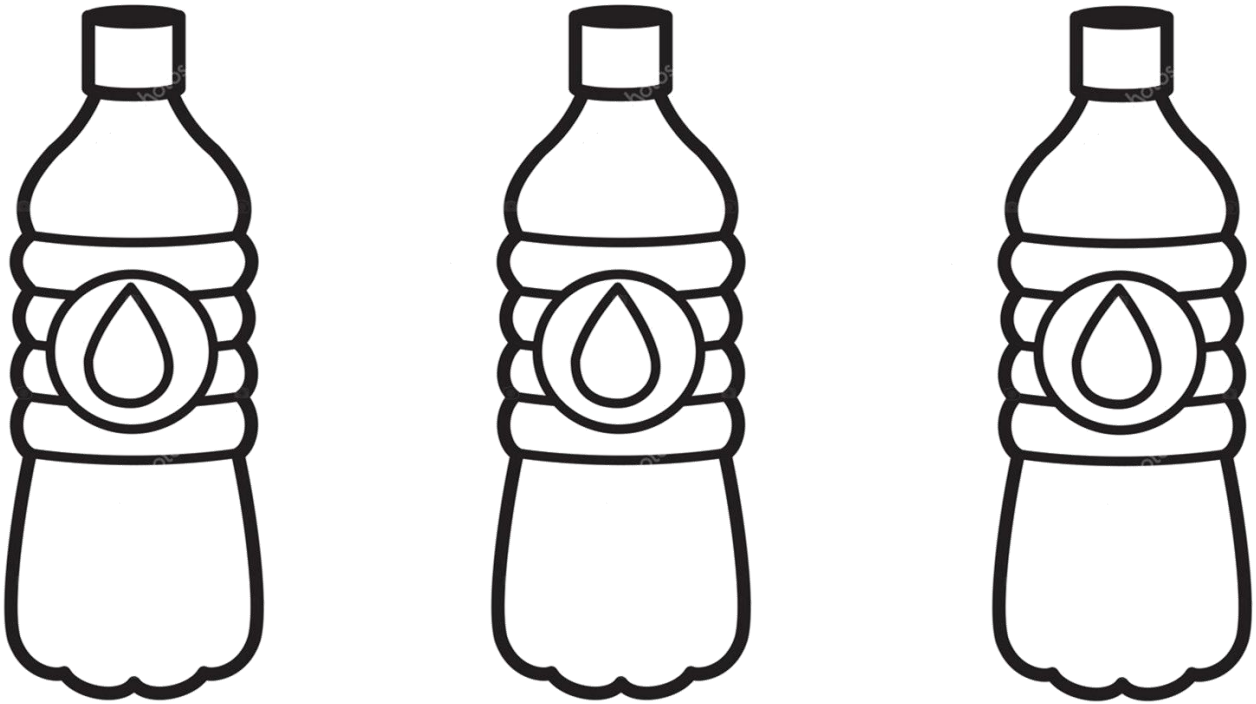

٣ مجموعات متساوية.

استخدم ألوانا مختلفة لتوضيح المجموعات المتساوية.

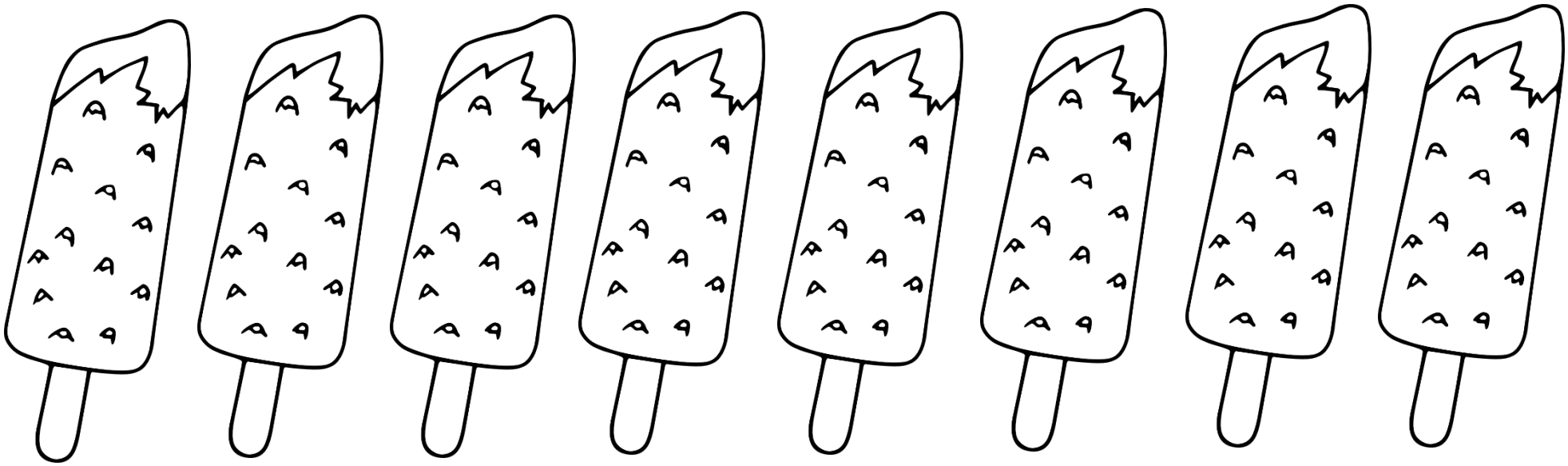

٤ مجموعات متساوية.

أكمل الرسم لتحصل على مجموعات متساوية.

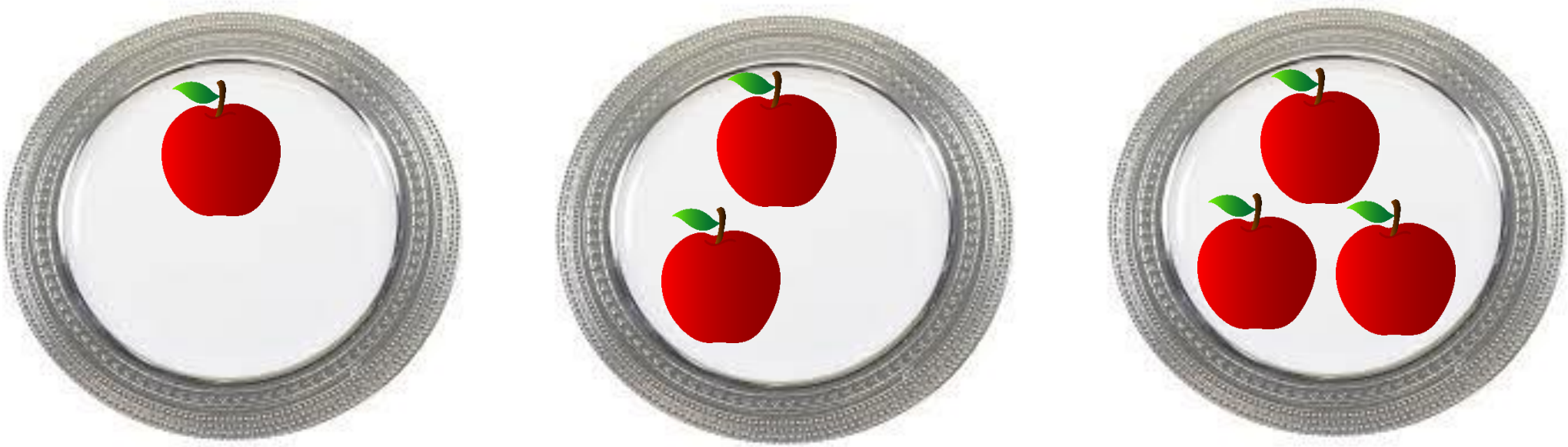

استخدم الألوان المختلفة لتوضيح الأجزاء المتطابقة

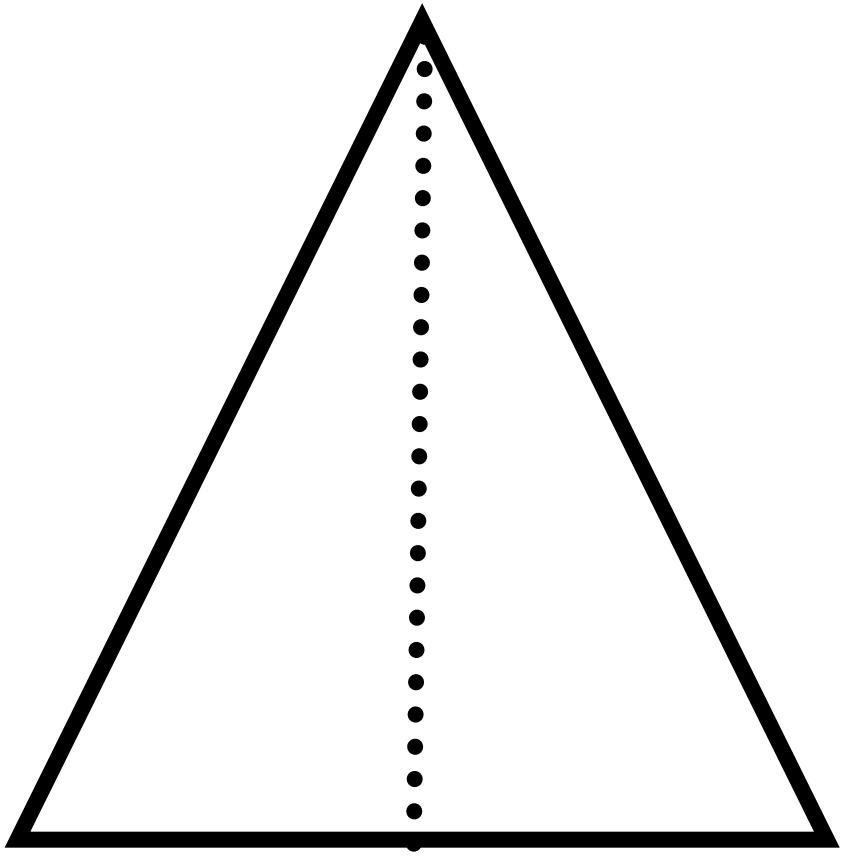

استخدم الألوان المختلفة لتوضيح الأجزاء المتطابقة

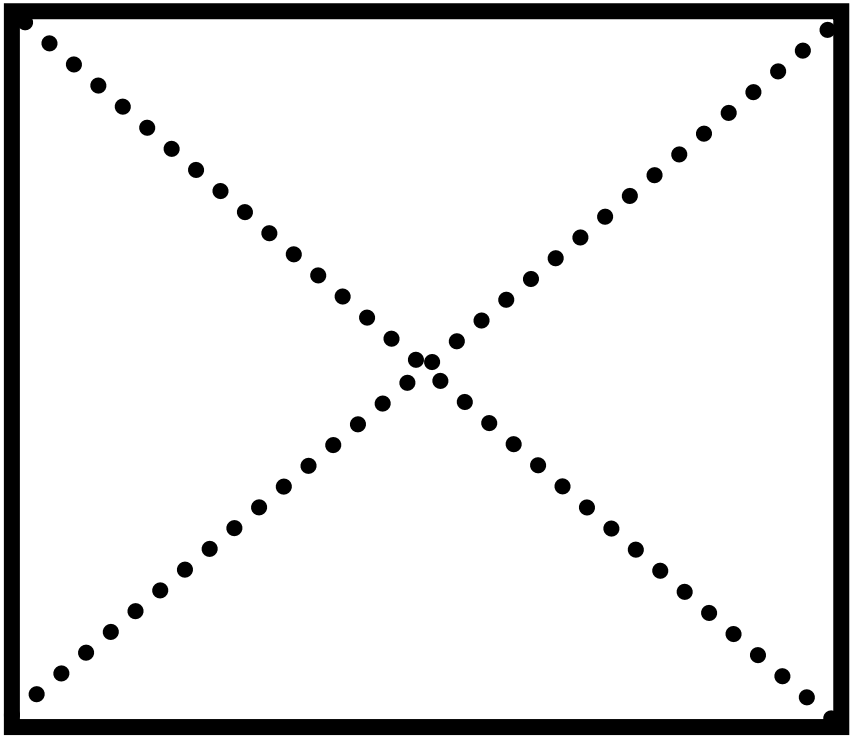

هل يمكن تجزئ الشكل السابق إلى أجزاء متطابقة بطريقة مختلفة؟

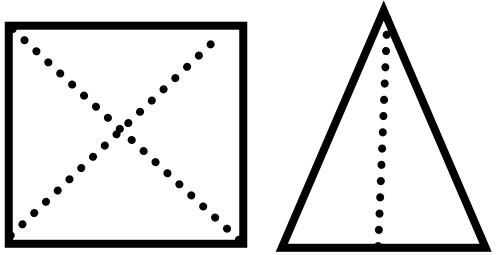

وضح ذلك بالرسم .

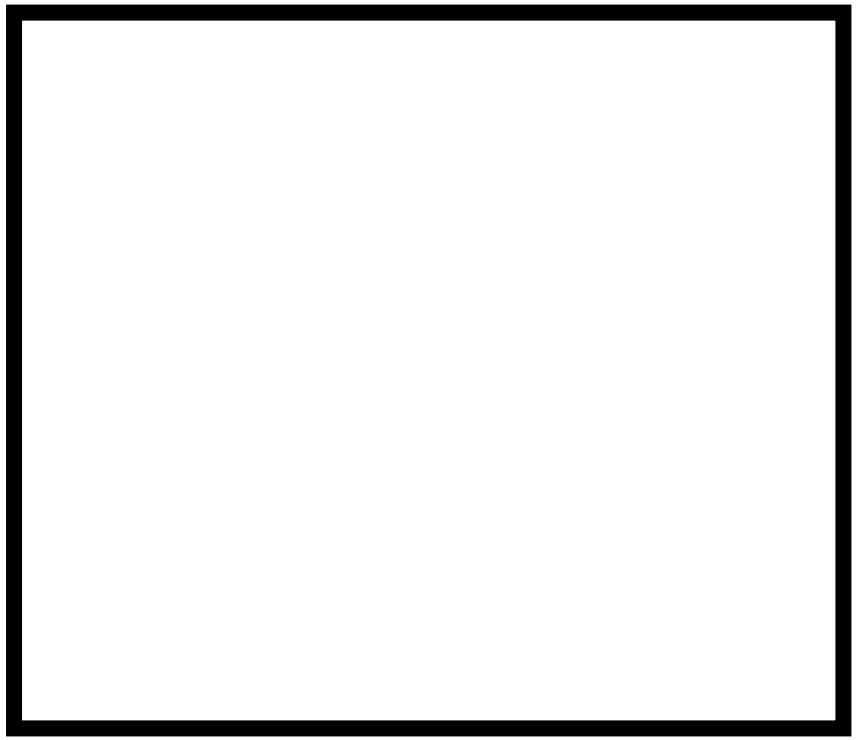

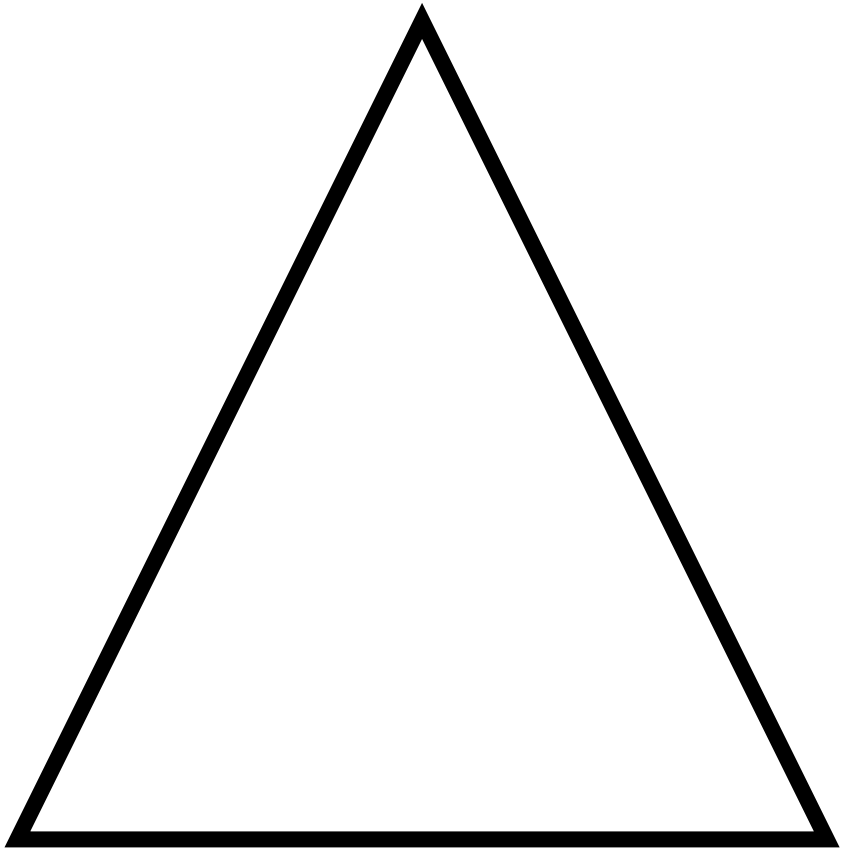

•النصف

بند(١٠-٢)

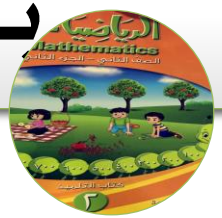

حوط ما يمثل النصف

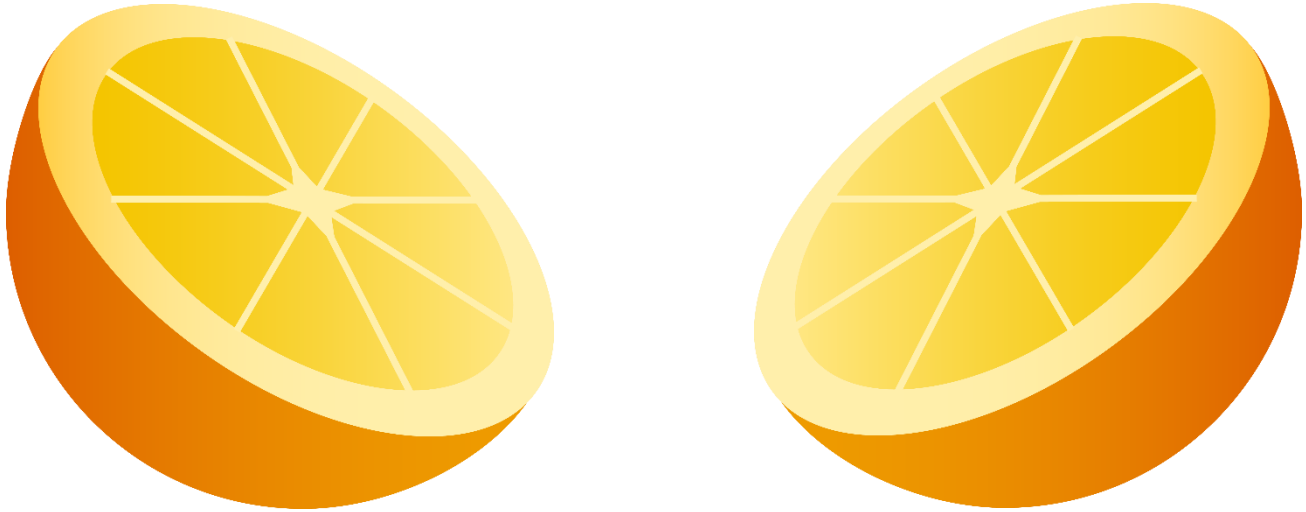

حوط ما يمثل النصف

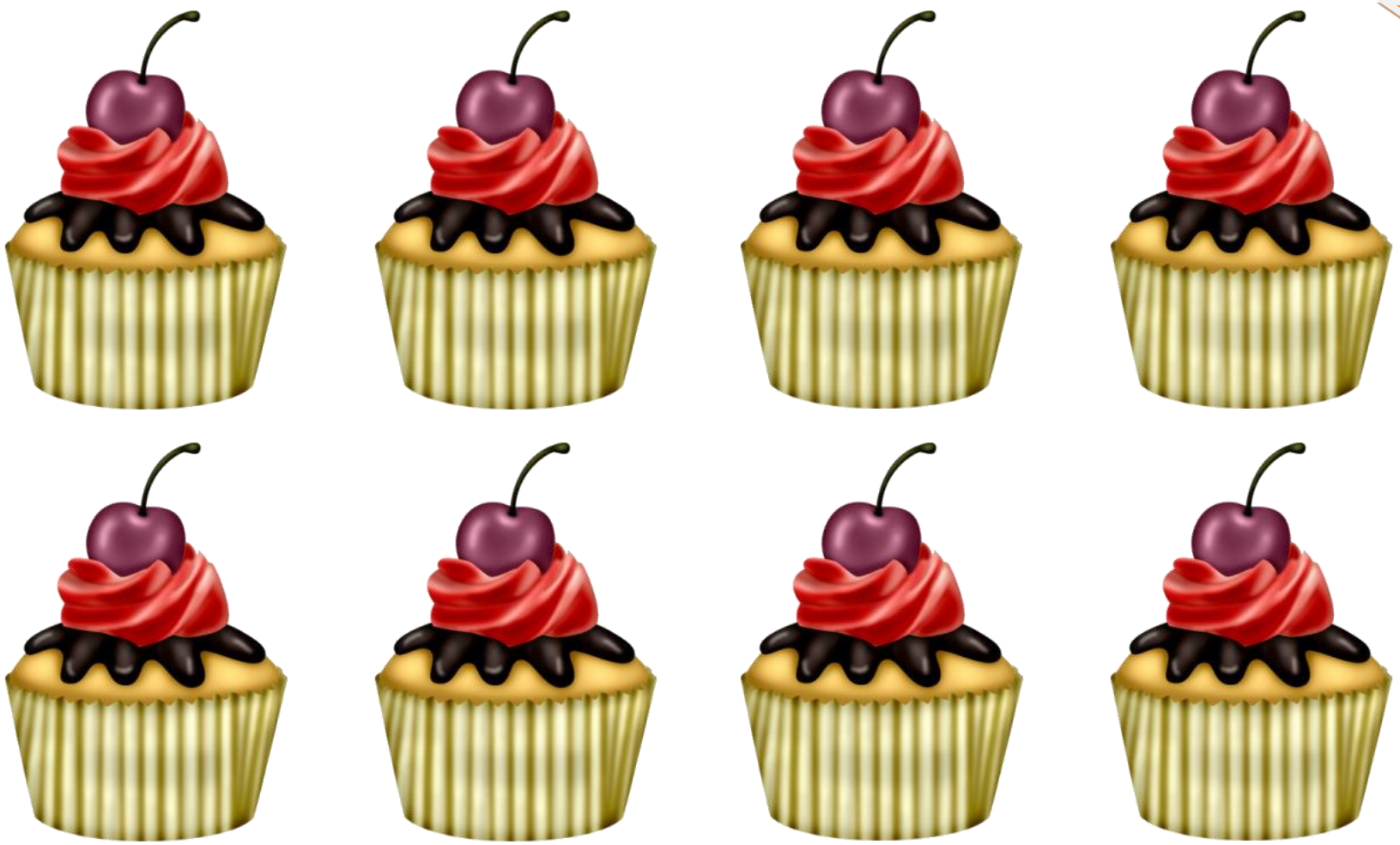

لون ما يمثل النصف

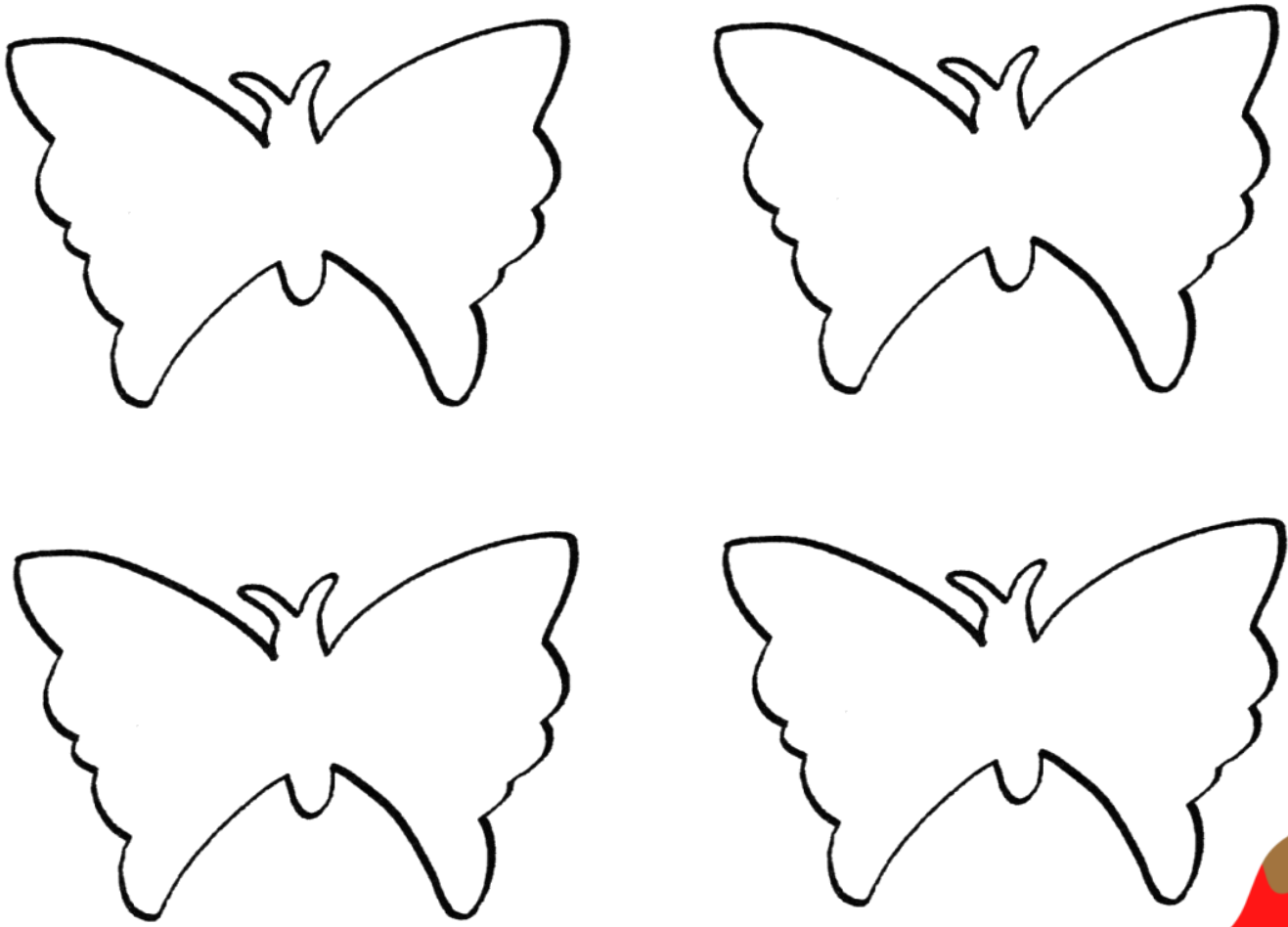

لون ما يمثل النصف

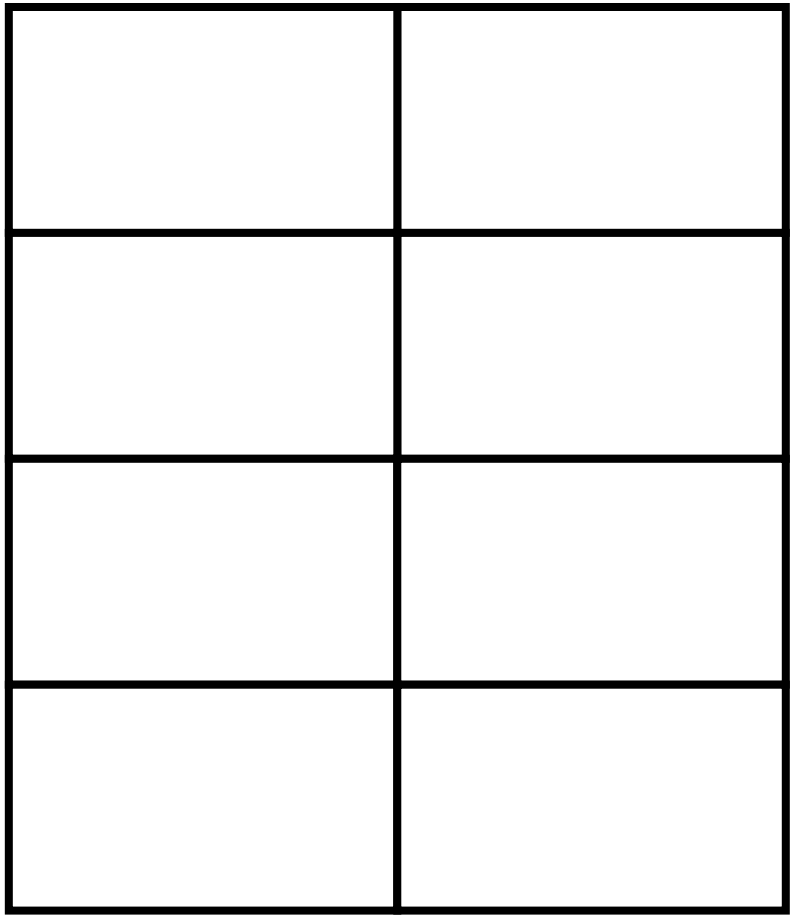

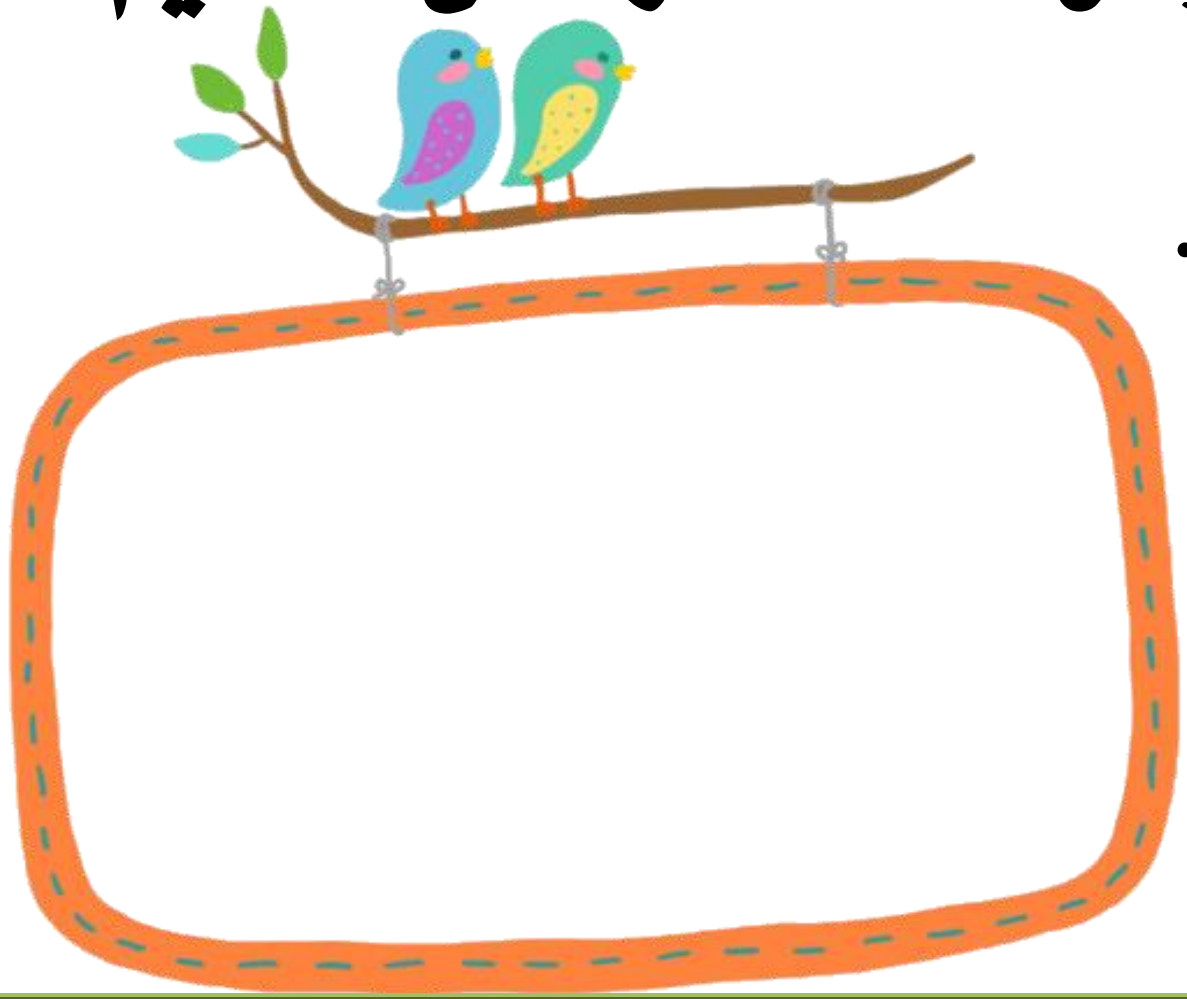

لدى سارة ٤ تريد تقسيمها بالتساوي على

صديقتيها رشا و أمل . ساعد سارة على التقسيم .

وضح إجابتك بالرسم.

•الثلث

بند(١٠-٣)

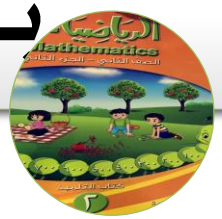

حوط ما يمثل الثلث

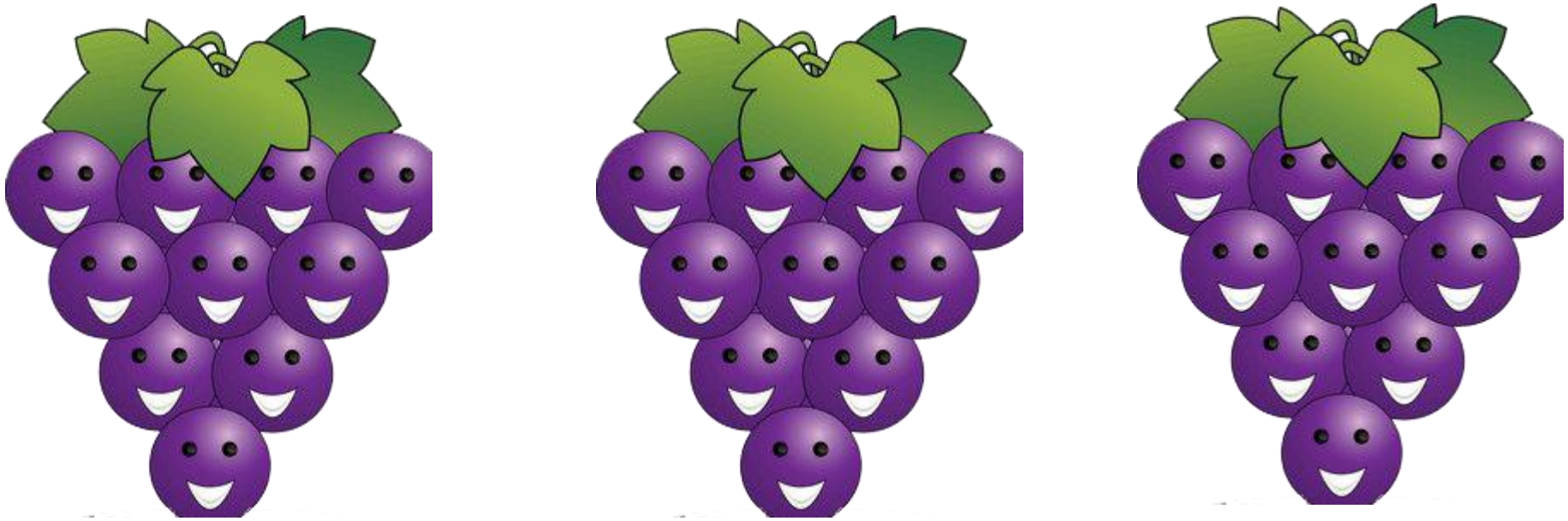

حوط ما يمثل الثلث

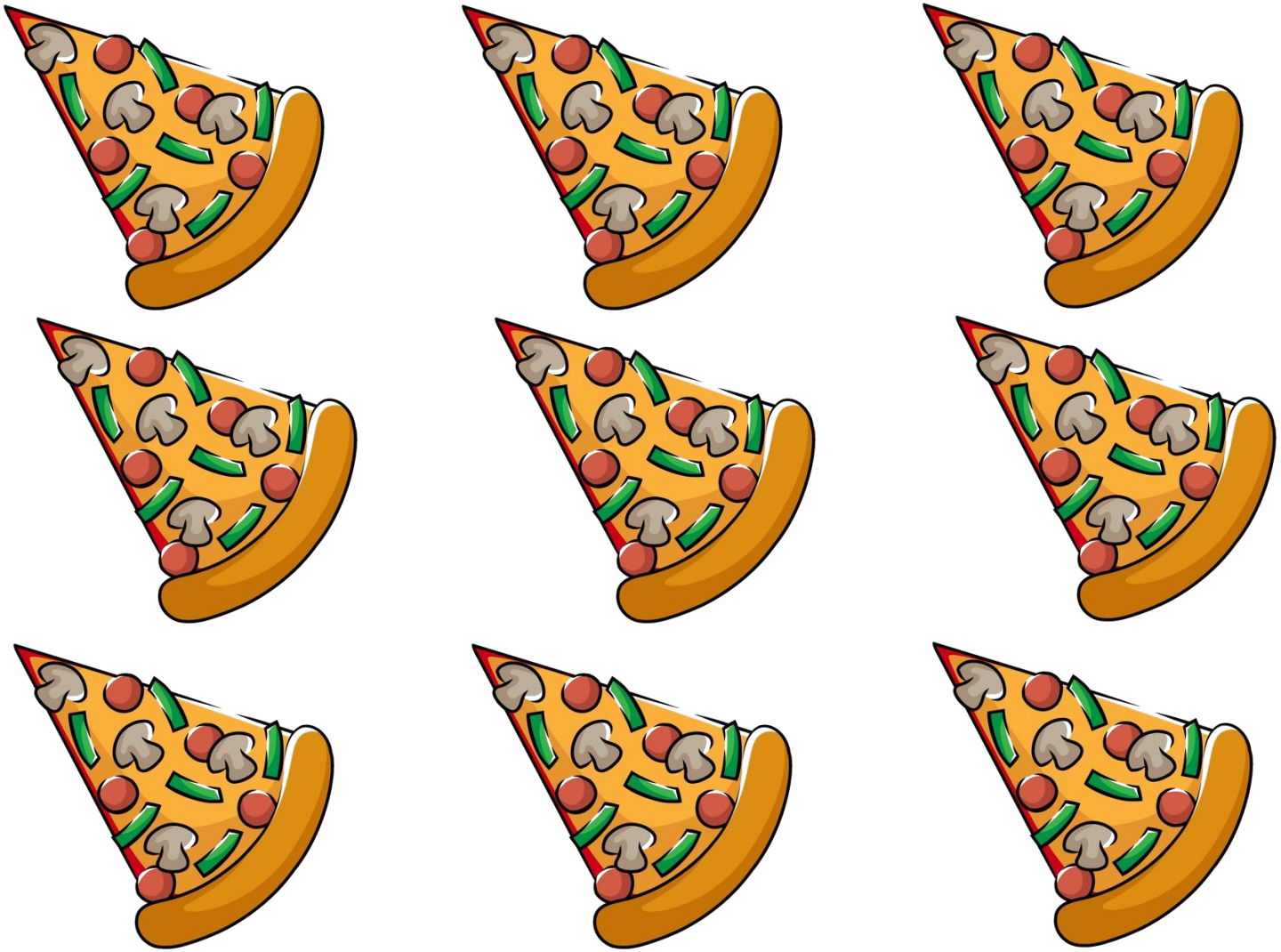

لون ما يمثل الثلث

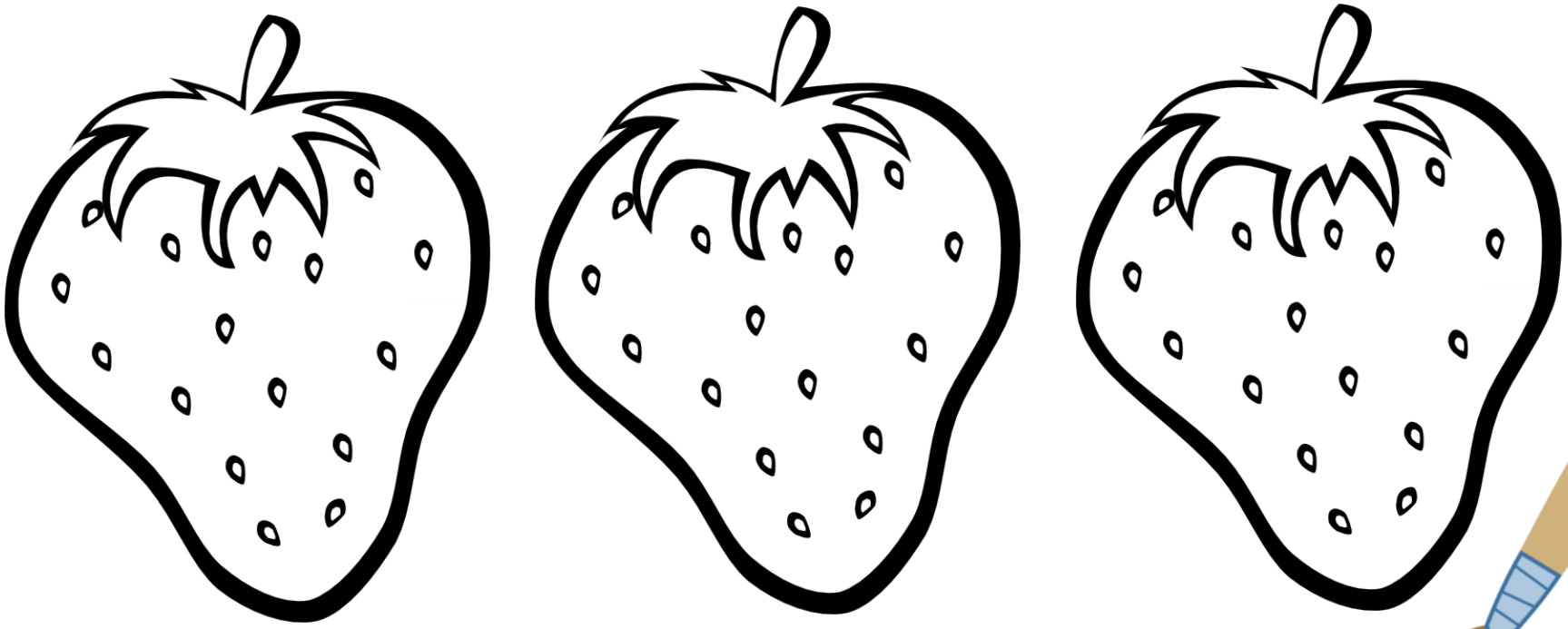

لون ما يمثل الثلث

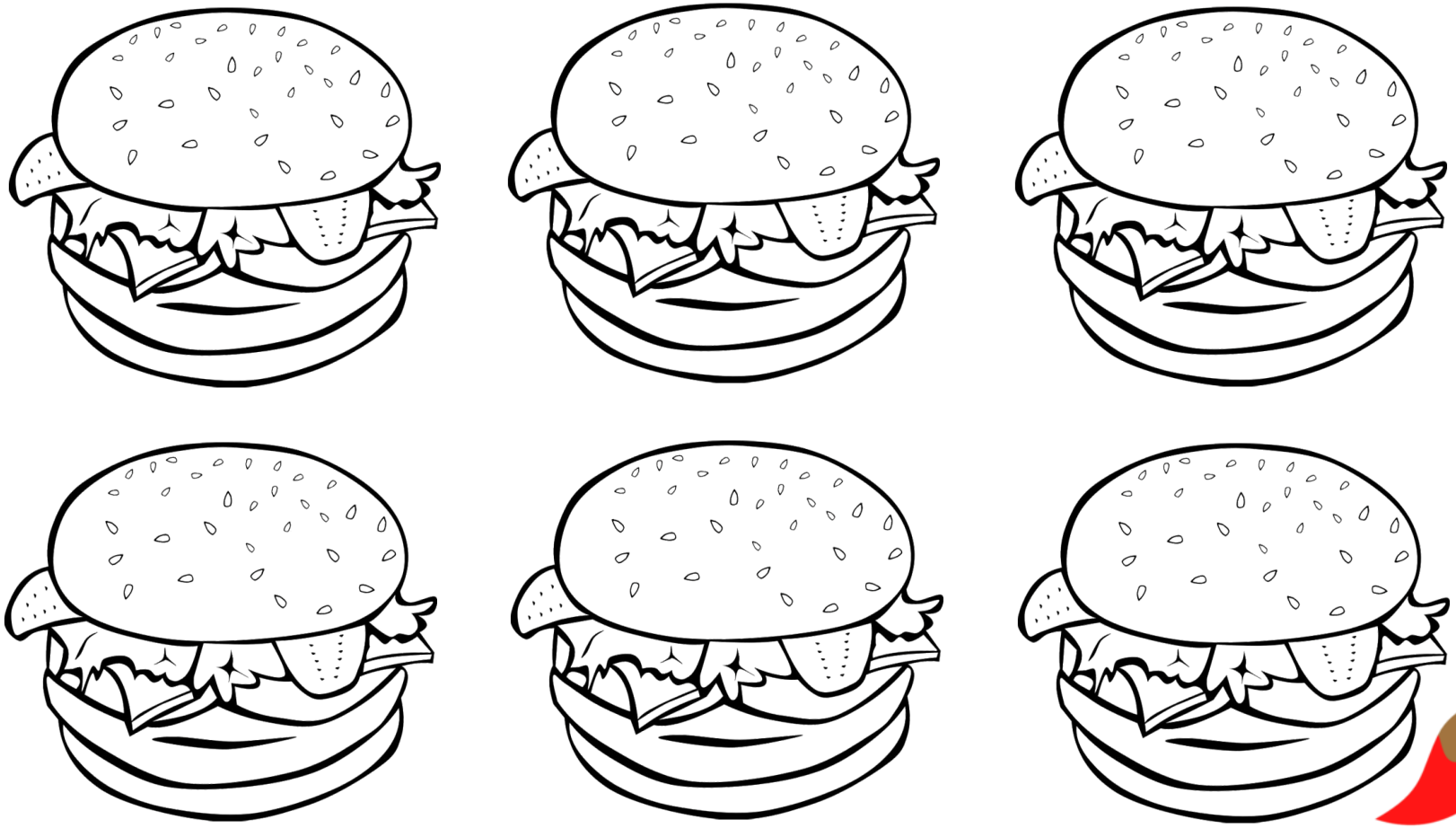

لون ما يمثل الثلث

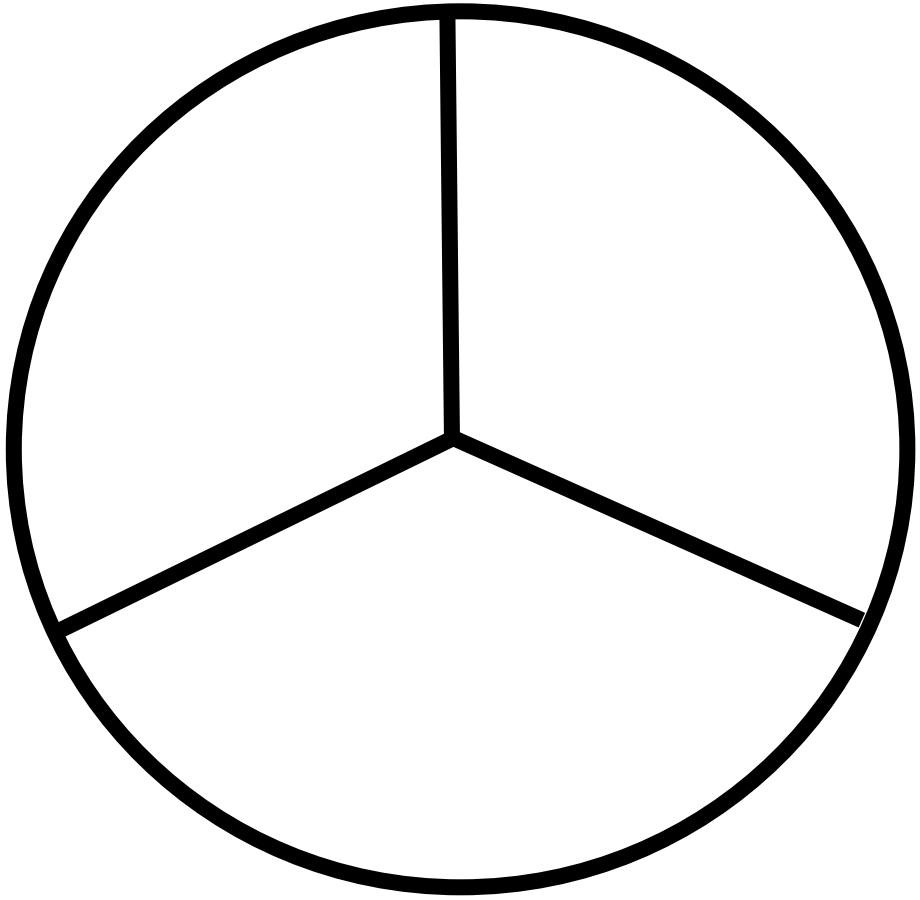

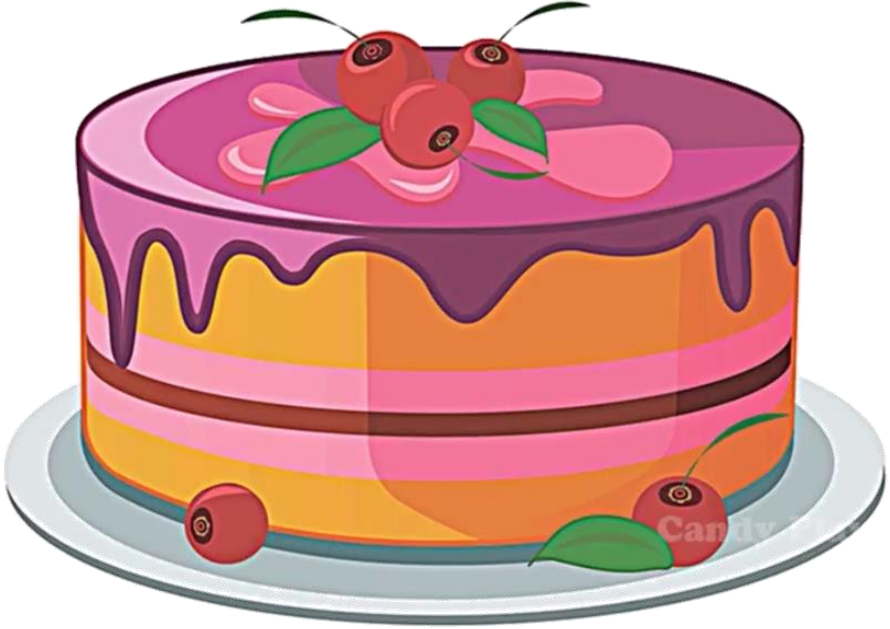

لدى محمد كعكة دائرية يريد تقسيمها بالتساوي

بين ثلاثة من أخوته . فإلى كم جزء يستطيع تقسيمها ؟ .

ساعد محمد على التقسيم . وضح إجابتك بالرسم.

•الربع

بند(١٠-٤)

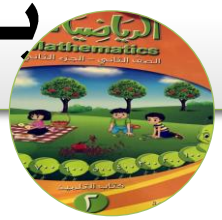

حوط ما يمثل الربع

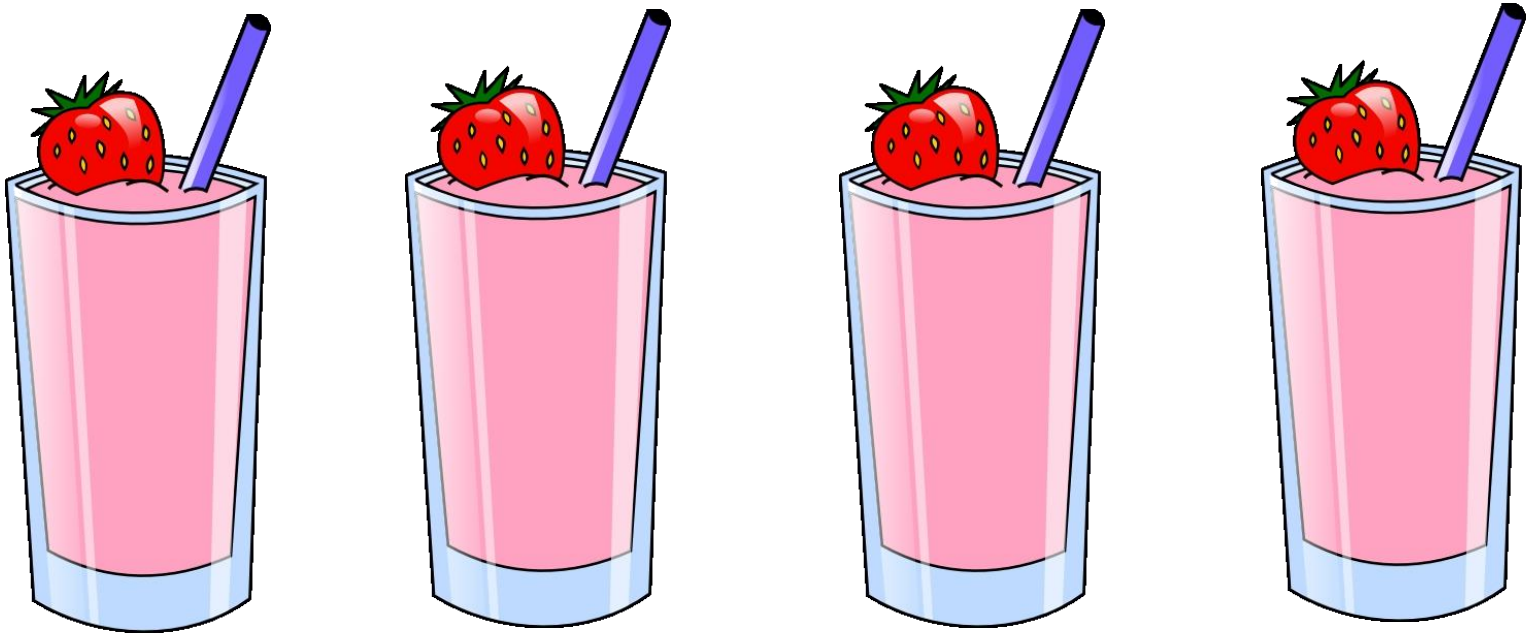

حوط ما يمثل الربع

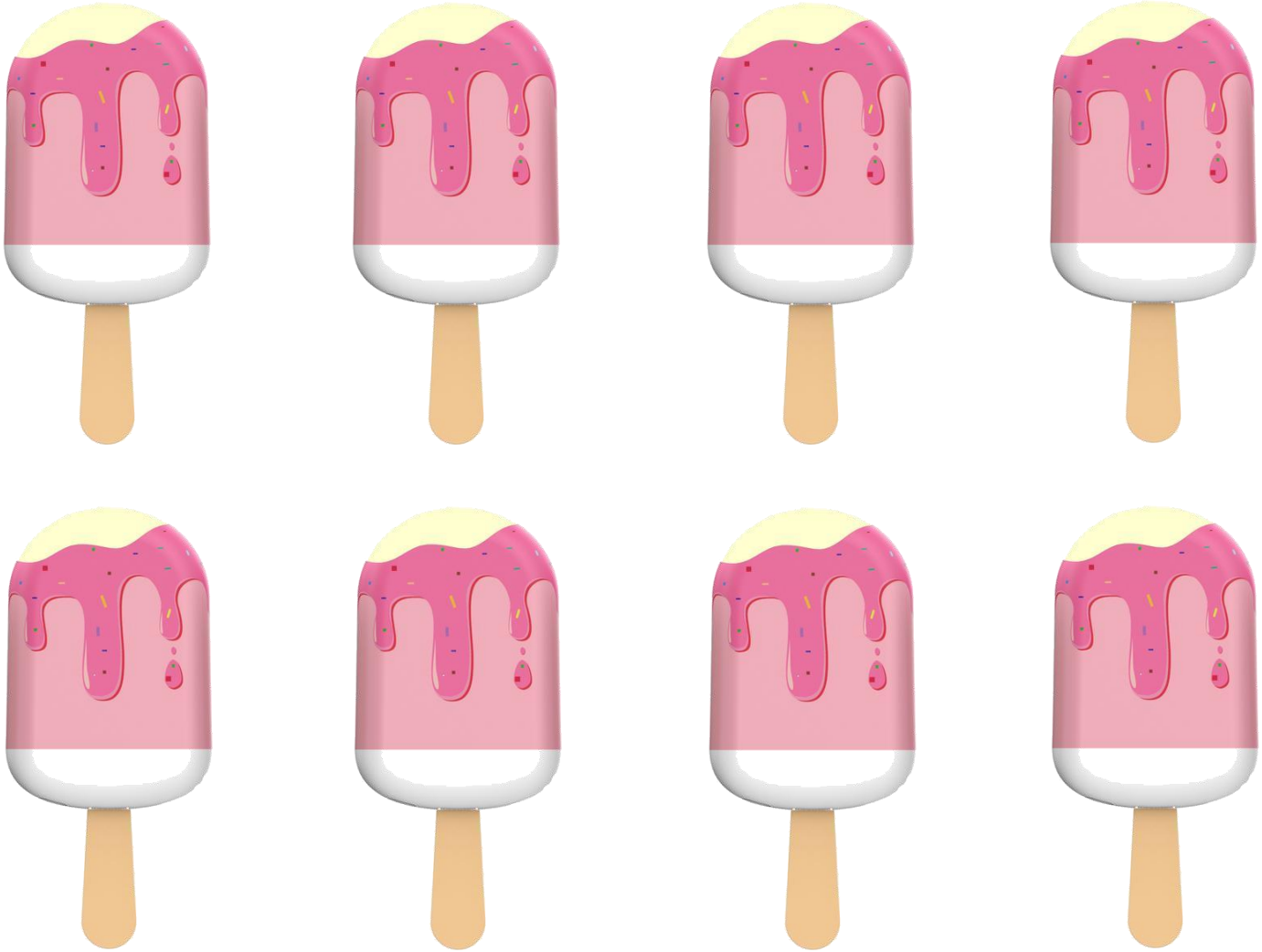

لون ما يمثل الربع

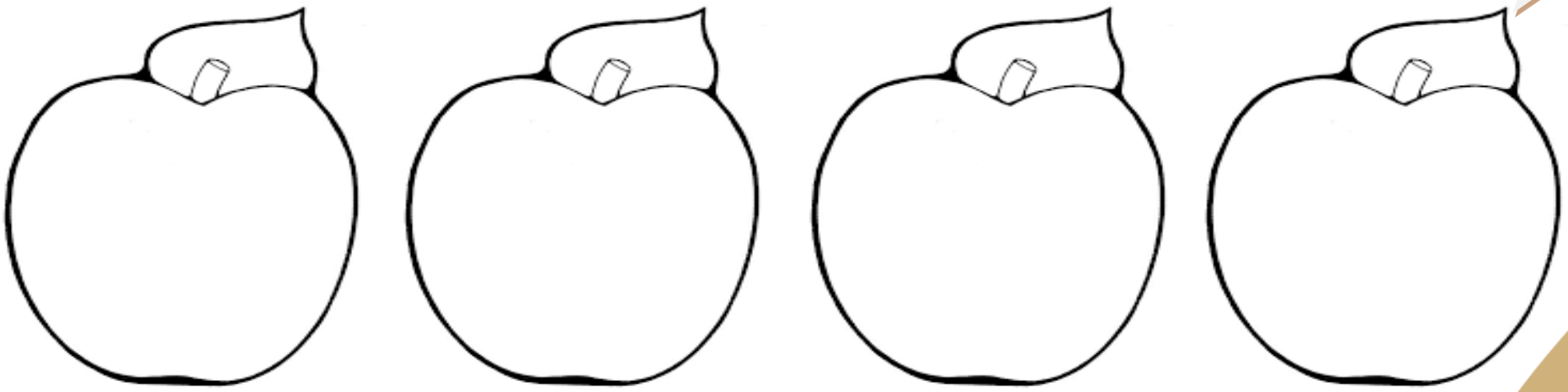

لون ما يمثل الربع

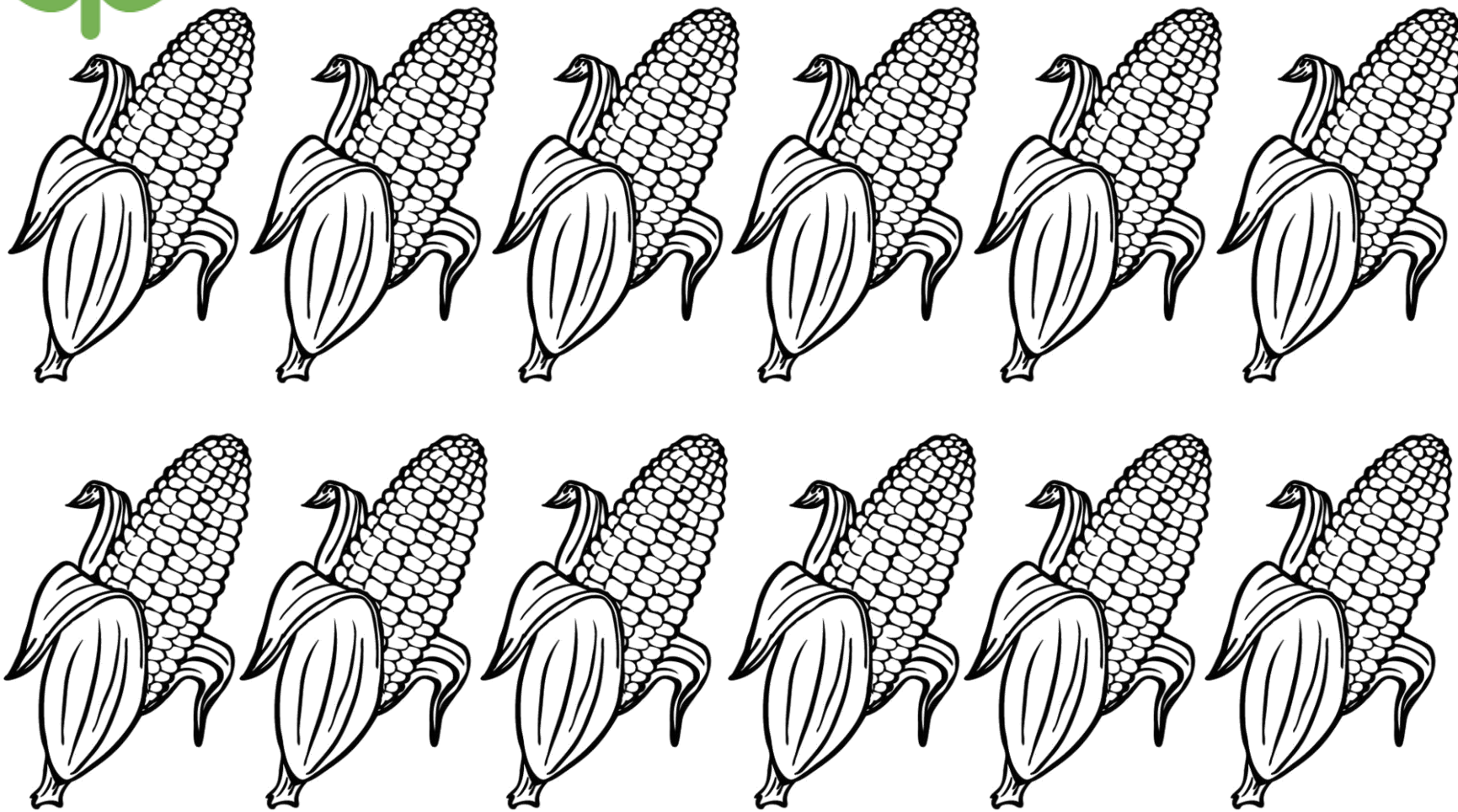

لون ما يمثل الربع

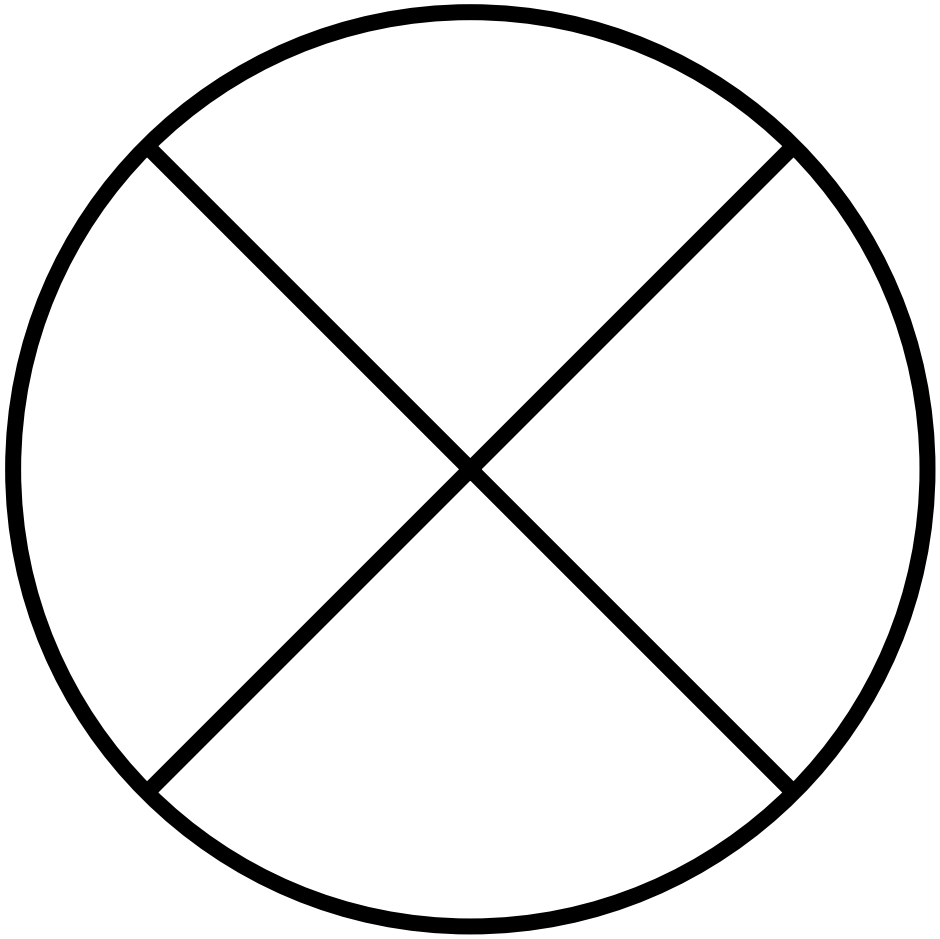

لون ما يمثل الربع

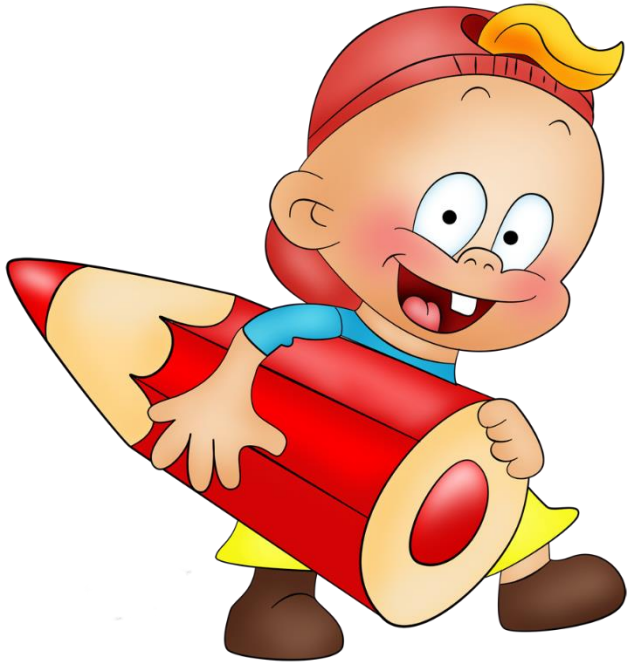

لدى مريم ٢ 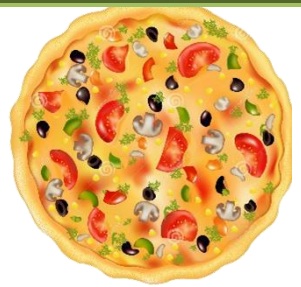 تريد تقسيمها إلى أجزاء

متساوية على ٤ من صديقاتها. إلى كم جزء تستطيع ريم أن

تقسم 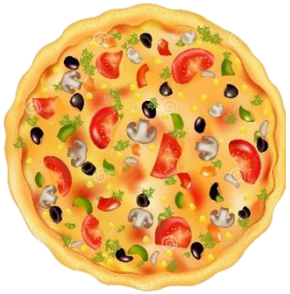 الواحدة ؟

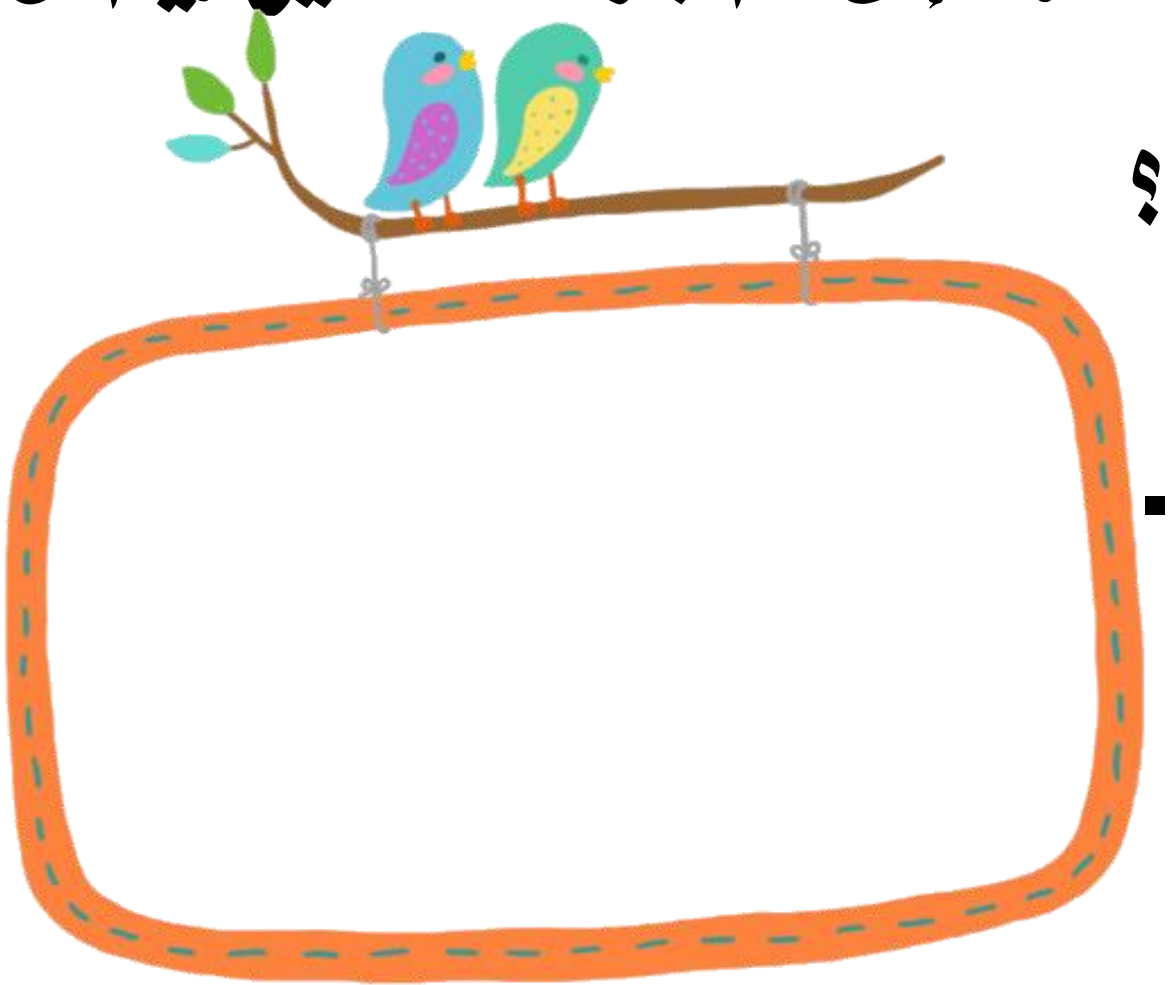

وضح إجابتك بالرسم.

• مراجعة الوحدة العاشرة

بند (١٠-٥)

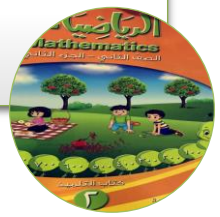

استخدم ألواناً مختلفة لتوضيح المجموعات المتساوية

أ ٤ مجموعات متساوية.

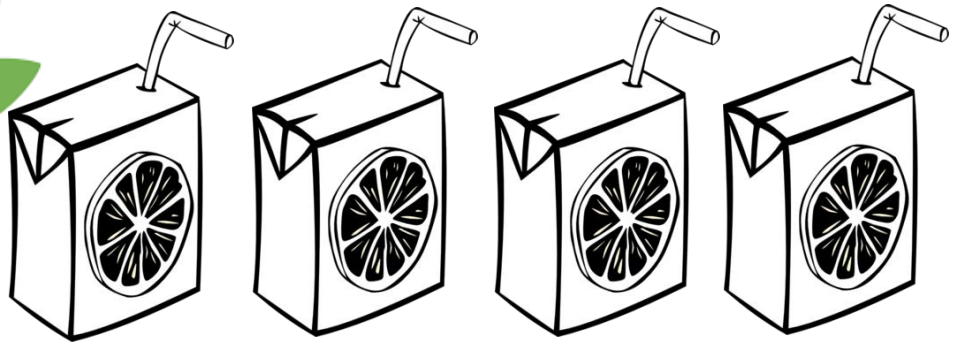

ب مجموعتان متساويتين .

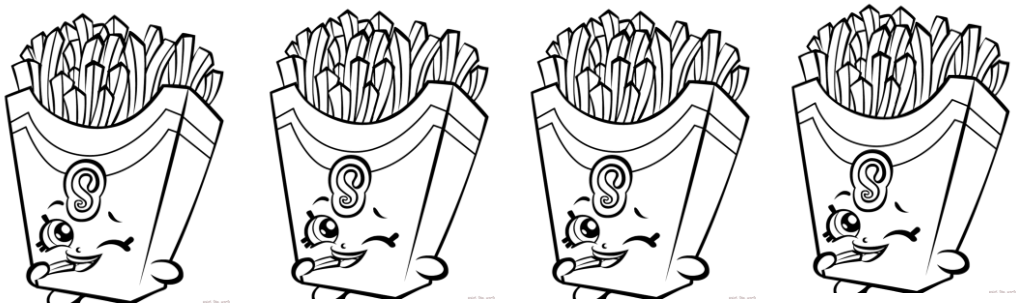

ج ٣ مجموعات متساوية.

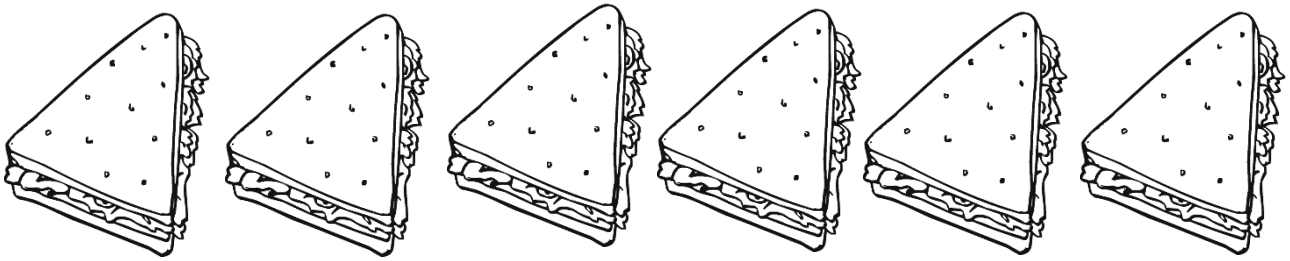

لون ثلث عدد الكمثرى

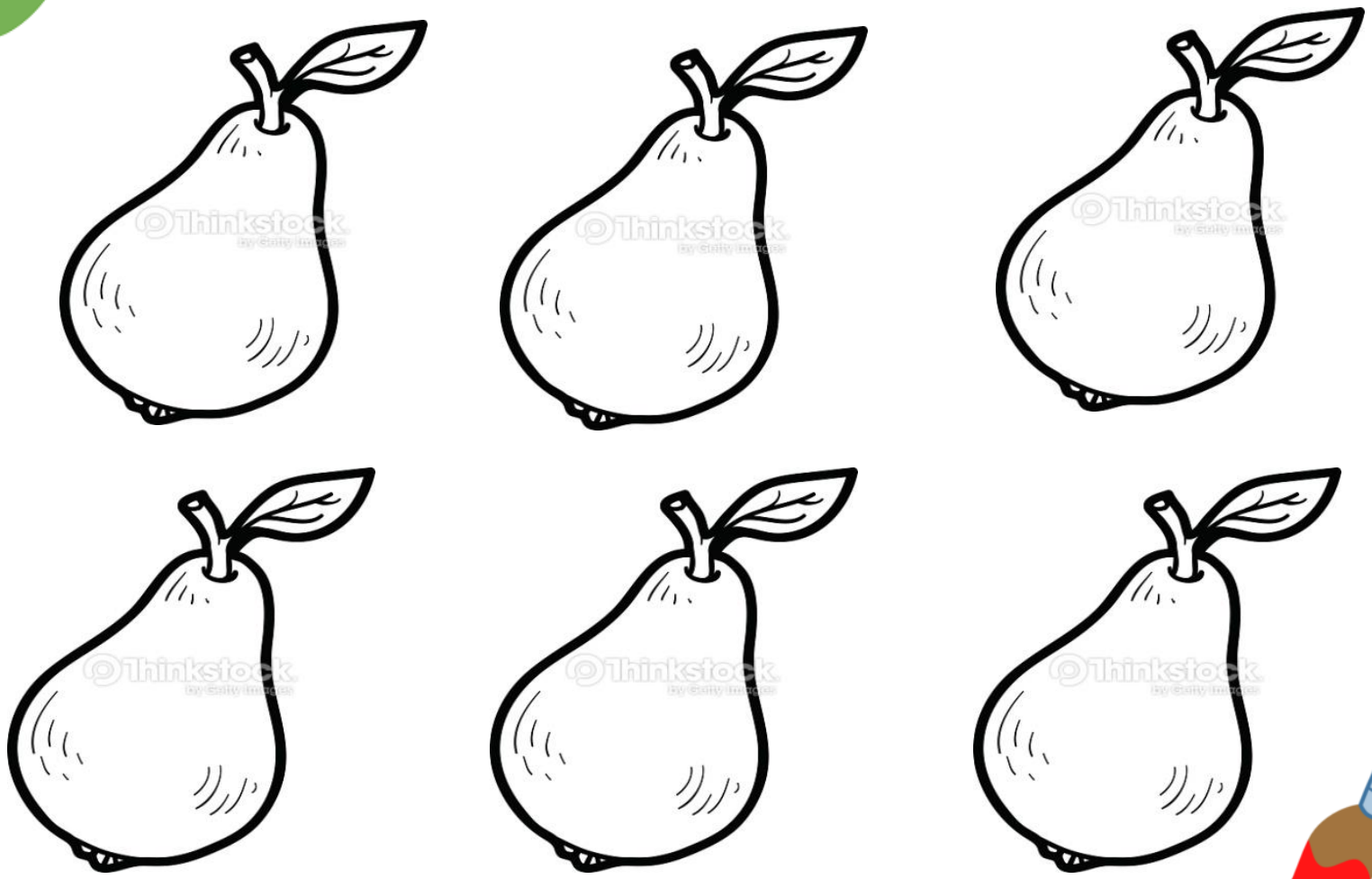

حوط الشكل الذي قسم إلى جزءين متطابقين .

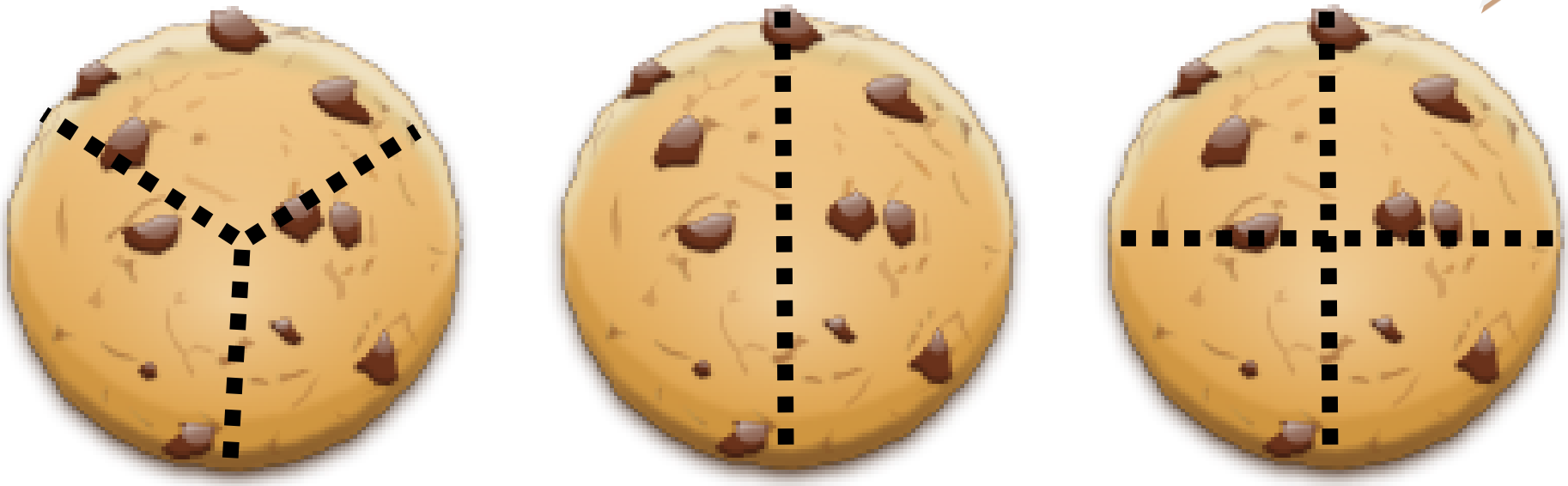

حوط ما يمثل الربع

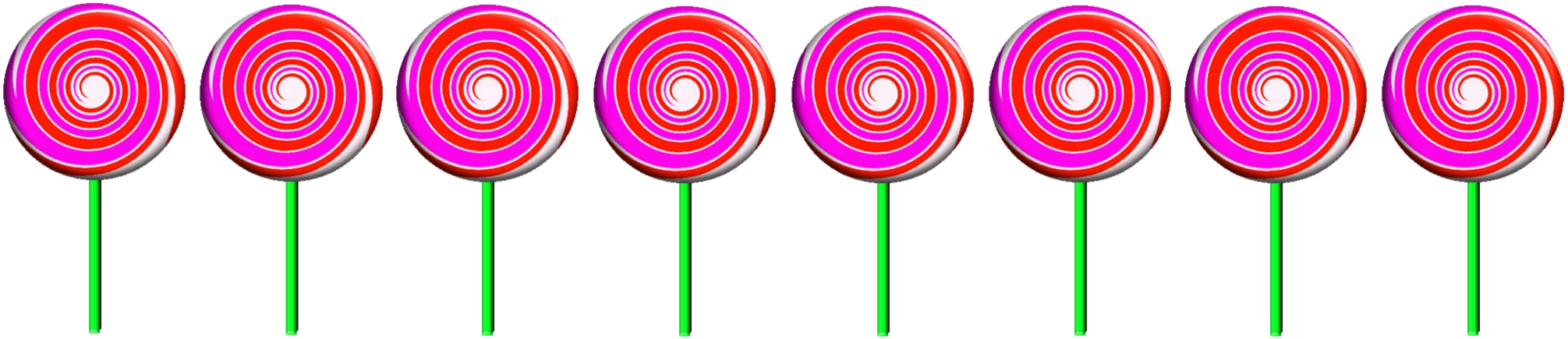

صل كل شكل بـالكلمة المنـاسبة

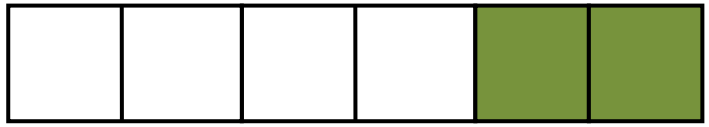

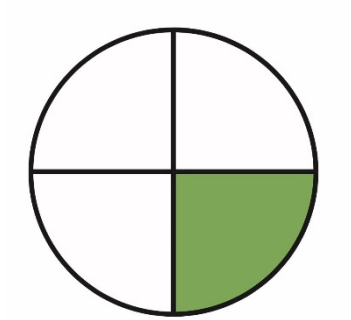

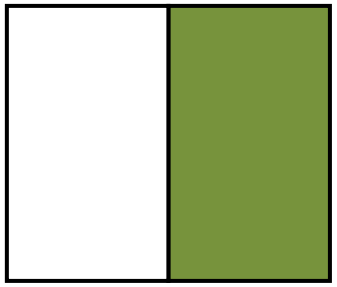

نصف

ثلث

ربع

لون ما يمثل النصف

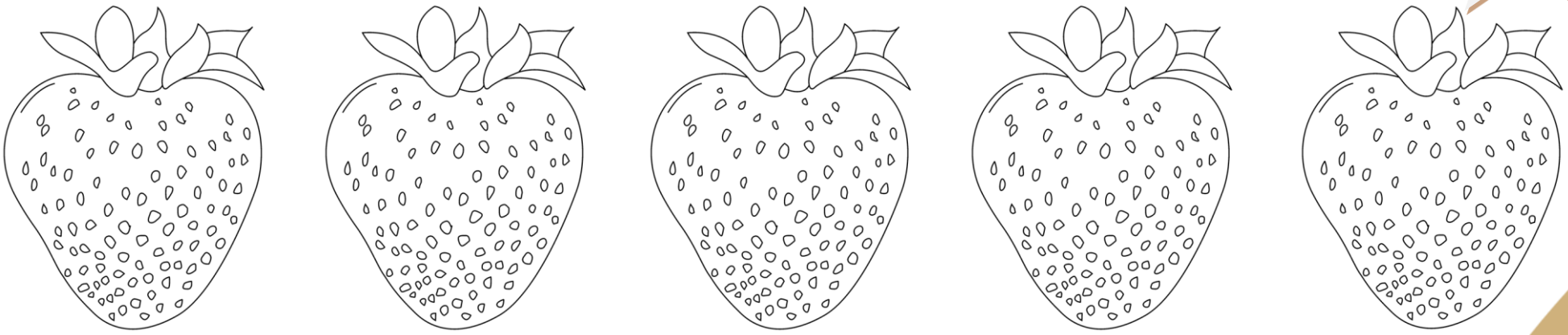