وزارة التربية
الإدارة العامة لمنطقة الأحمدي التعليمية
مدرسة هدية الابتدائية بنين

هدية
نحو الإبداع و التميز

الوحدة (٦)

للصف الثالث

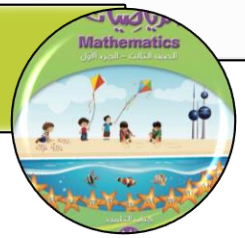

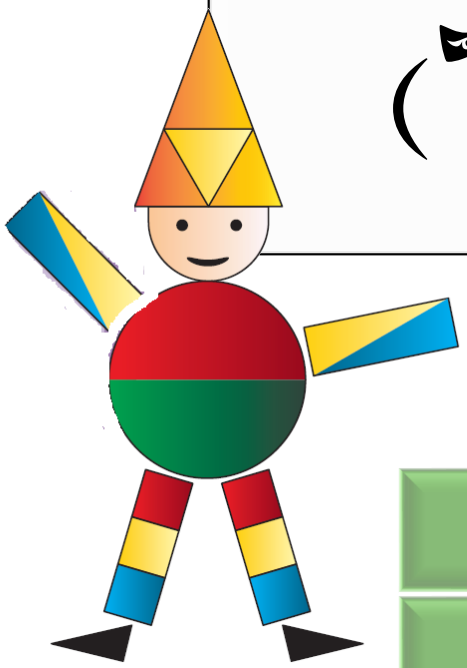

إعداد المعلمة
- أ. أمل الموسى& أ. عبير نبيل

إشراف رئيسة القسم
- أ. شيمه المطيري

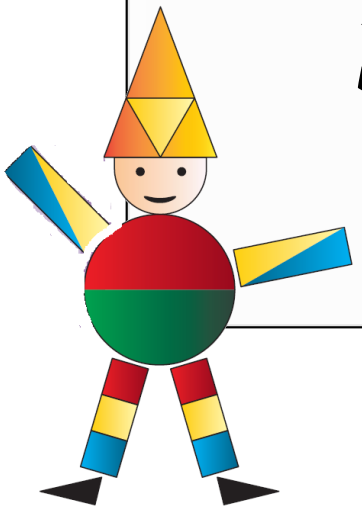

• التعرف على الأجزاء المتطابقة

بند (٦-١)

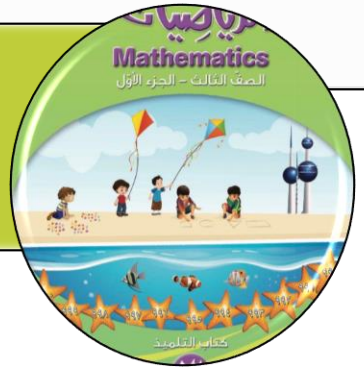

اكتب عدد الأجزاء ثم حوط إذا ما كانت الأجزاء متطابقة أو غير متطابقة

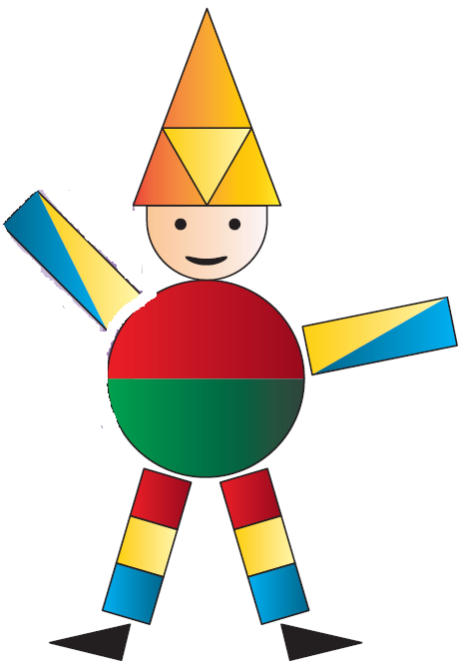

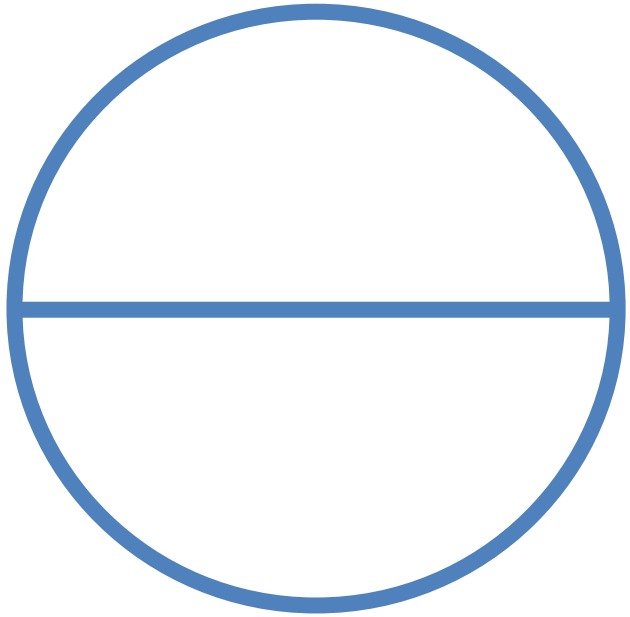

_____ أجزاء

متطابقة

غير متطابقة

اكتب عدد الأجزاء ثم حوط إذا ما كانت الأجزاء متطابقة أو غير متطابقة

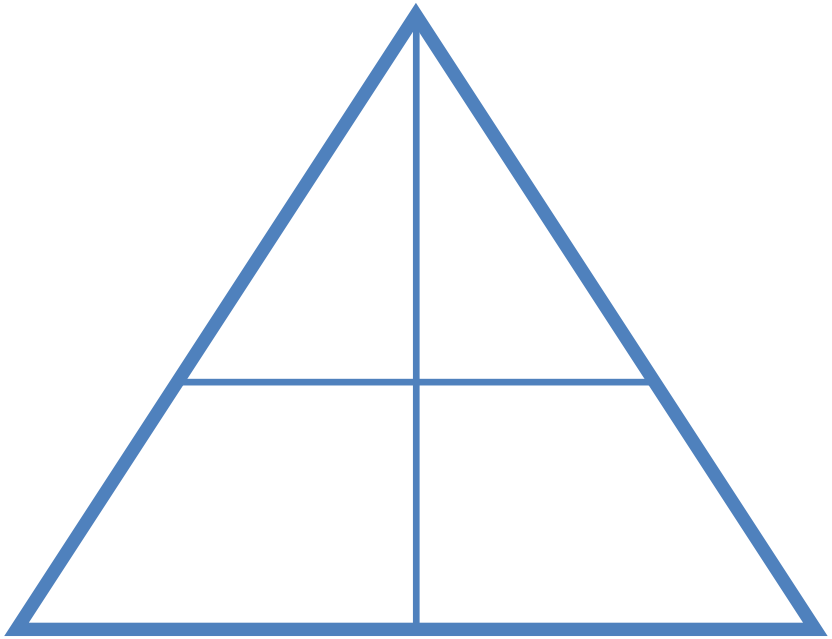

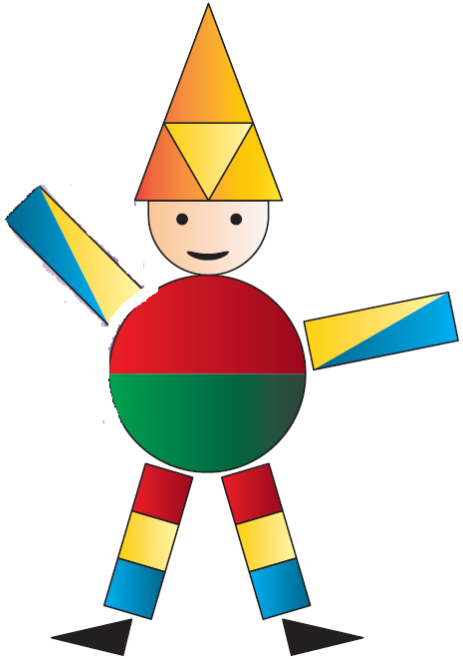

_____ أجزاء

متطابقة

غير متطابقة

اكتب عدد الأجزاء ثم حوط إذا ما كانت الأجزاء متطابقة أو غير متطابقة

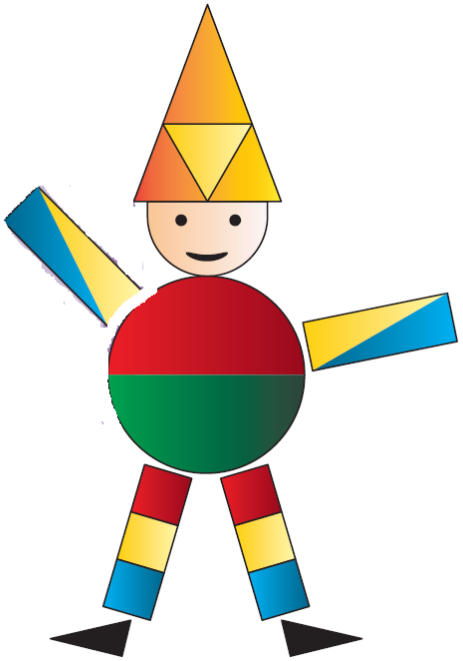

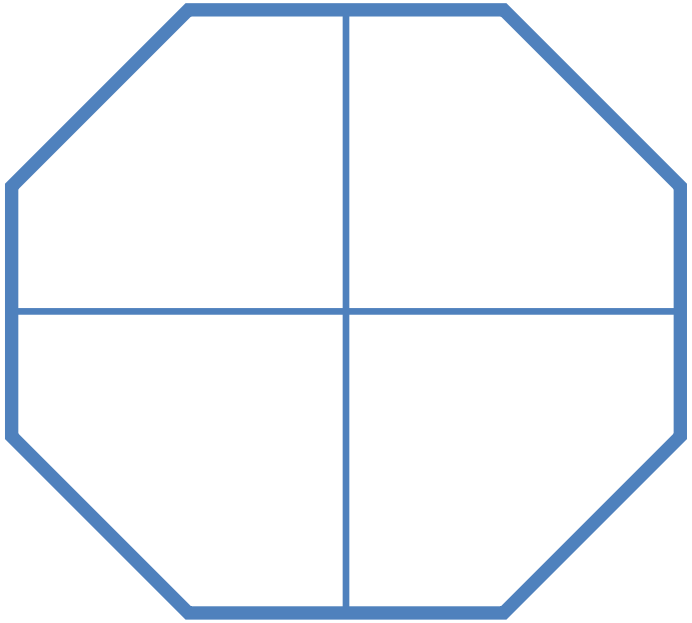

_____ أجزاء

غير متطابقة

متطابقة

حوط الشكل المقسم إلى أجزاء متطابقة

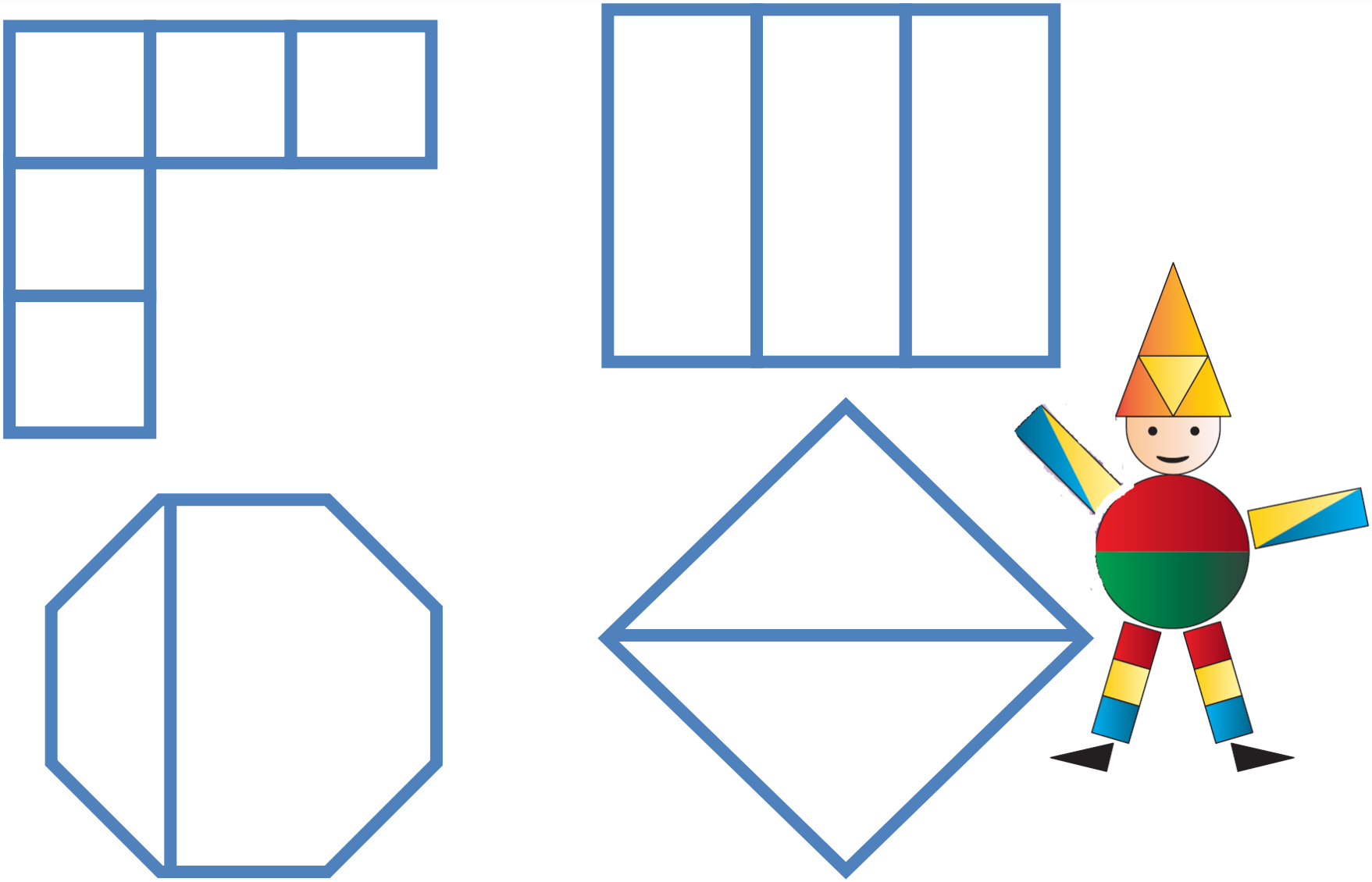

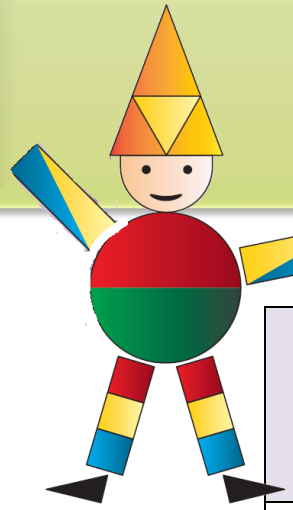

أكمل

	عدد الأجزاء الملونة	عدد كل الأجزاء
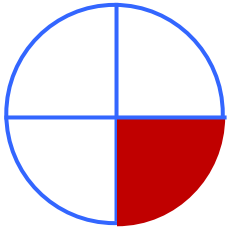		
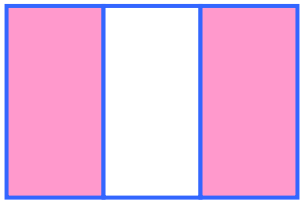		
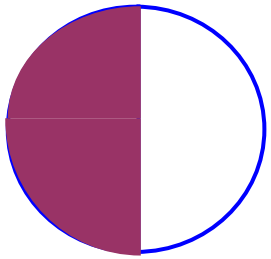		

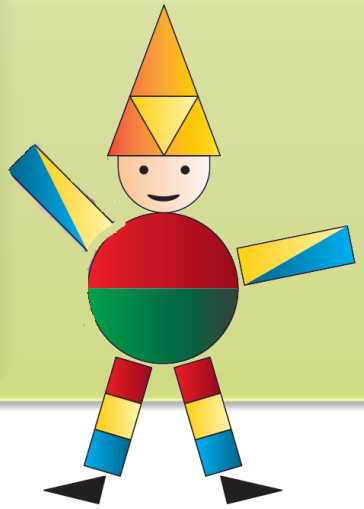

وضح كيف تحصل على ٤ أجزاء متطابقة بطريقتين مختلفتين

أكمل

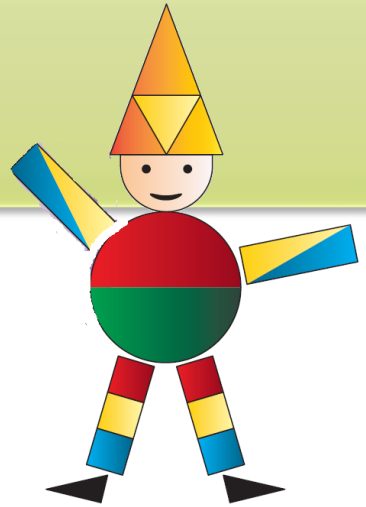

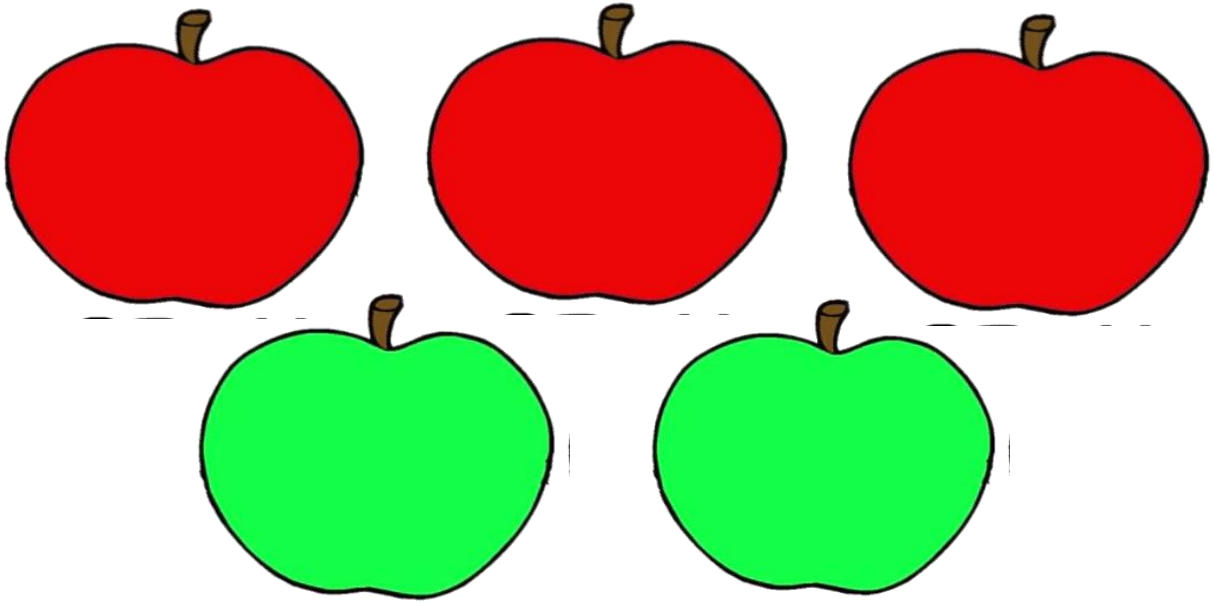

عدد التفاح الأخضر _____

عدد كل التفاح _____

أكمل

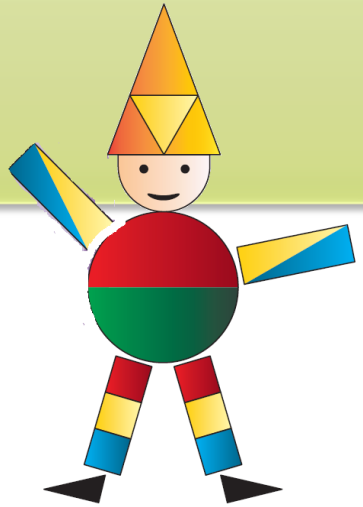

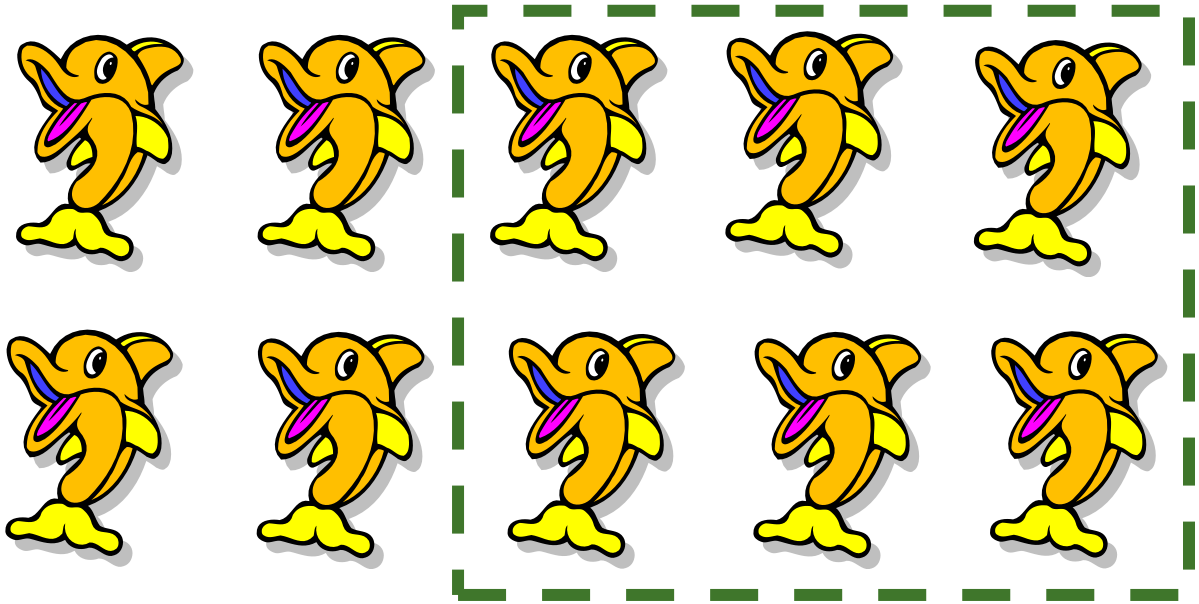

عدد الأسماك المحوطه _____

عدد كل الأسماك _____

ما أوجه الشبه و الاختلاف بين الشكلين

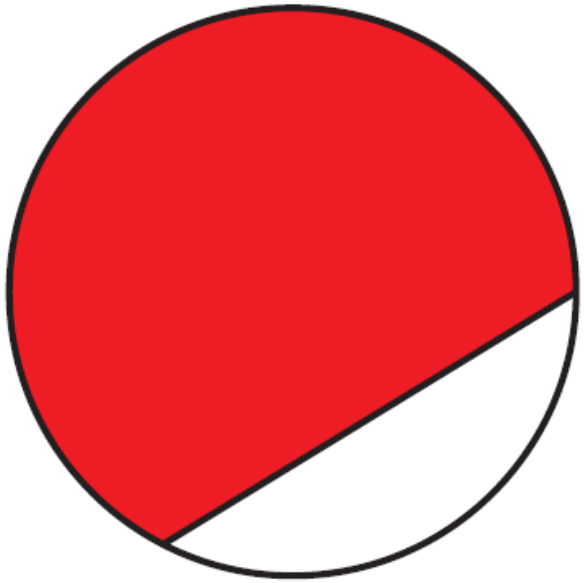

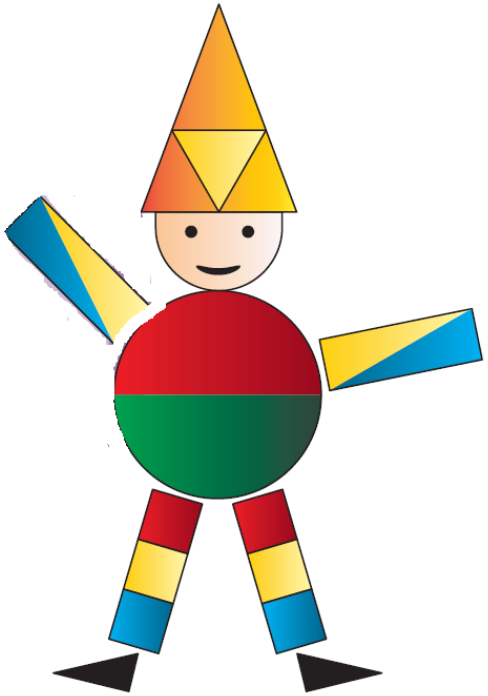

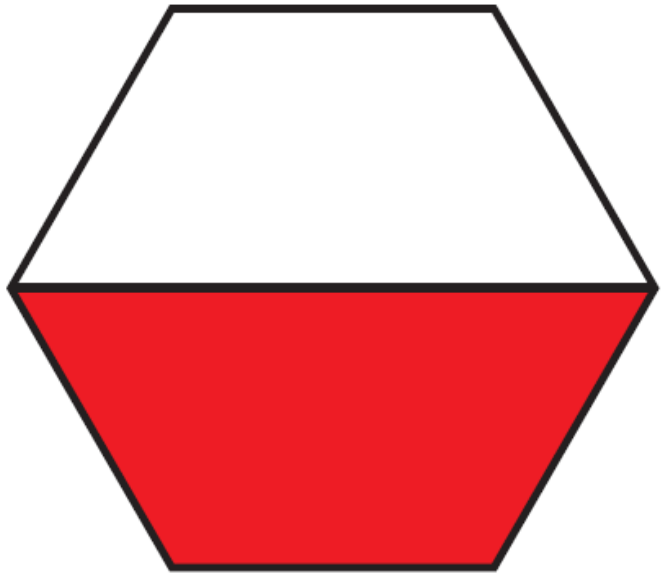

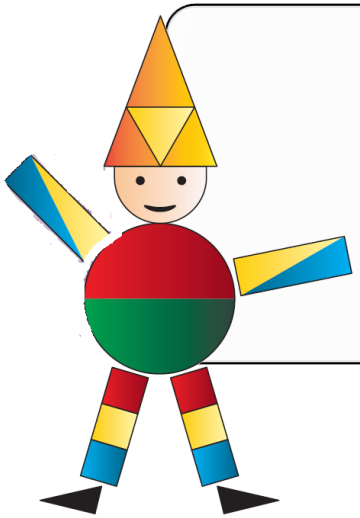

• النصف

بند (٦-٢)

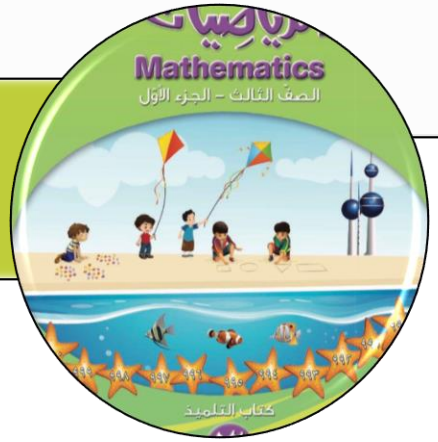

حوط الشكل الذي يمثل الجزء الملون منه النصف

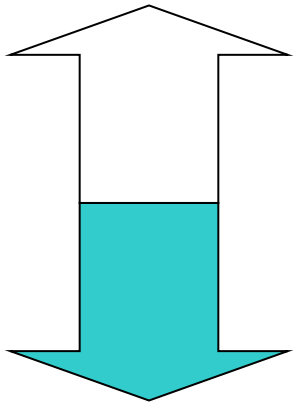

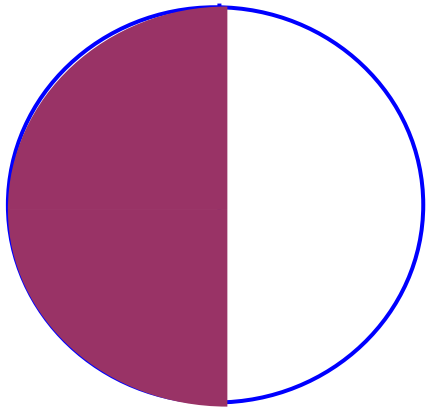

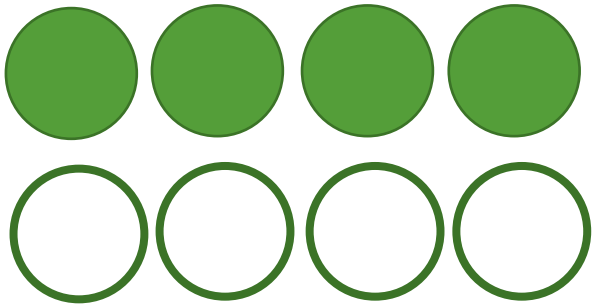

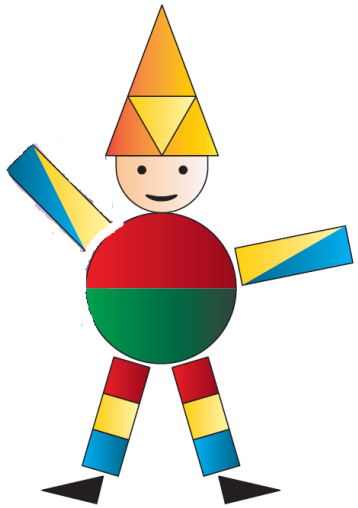

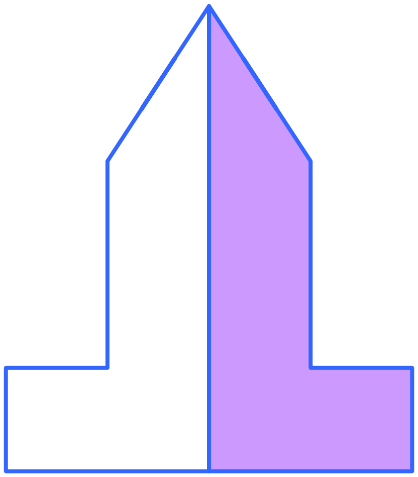

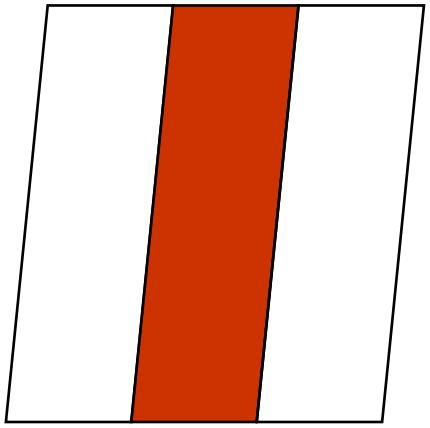

لون ما يمثل النصف

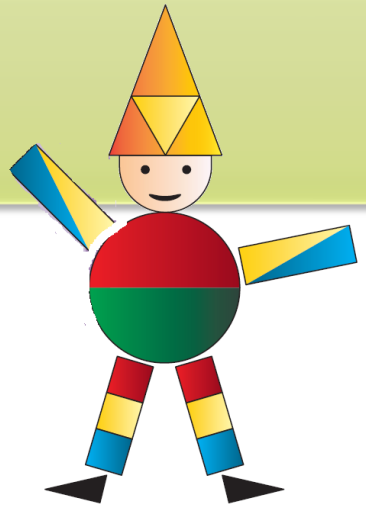

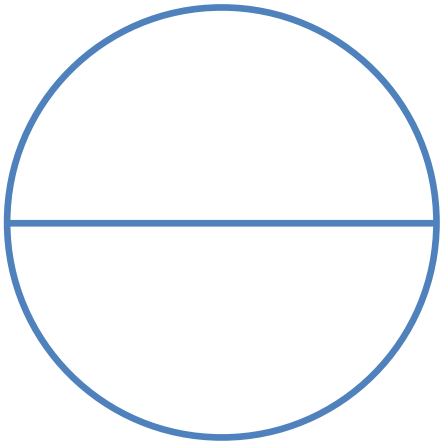

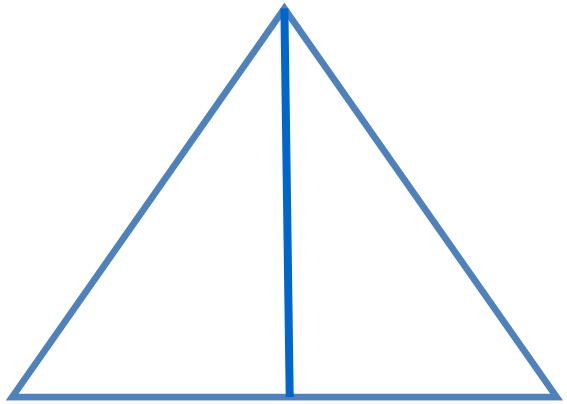

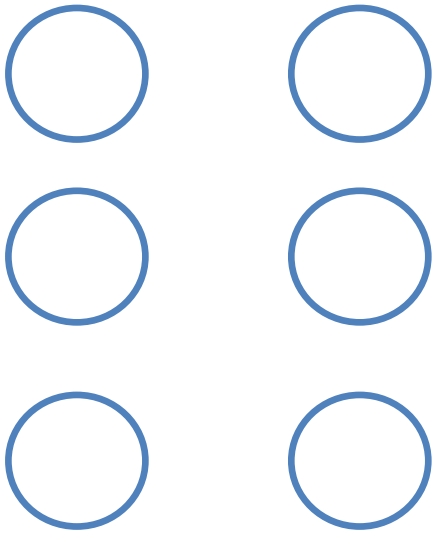

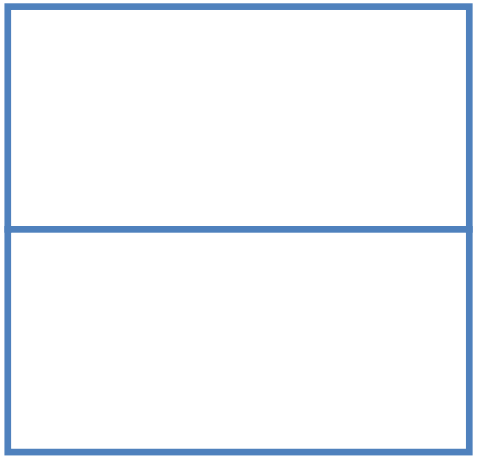

بين ٣ طرق مختلفة لتقسيم مربع إلى أنصاف

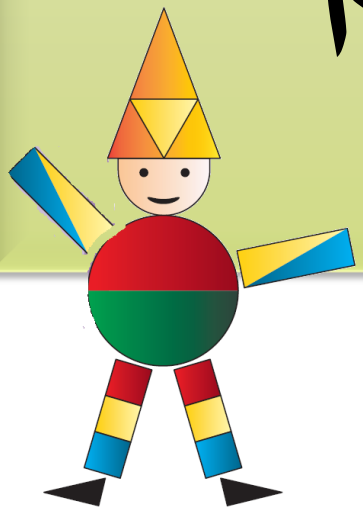

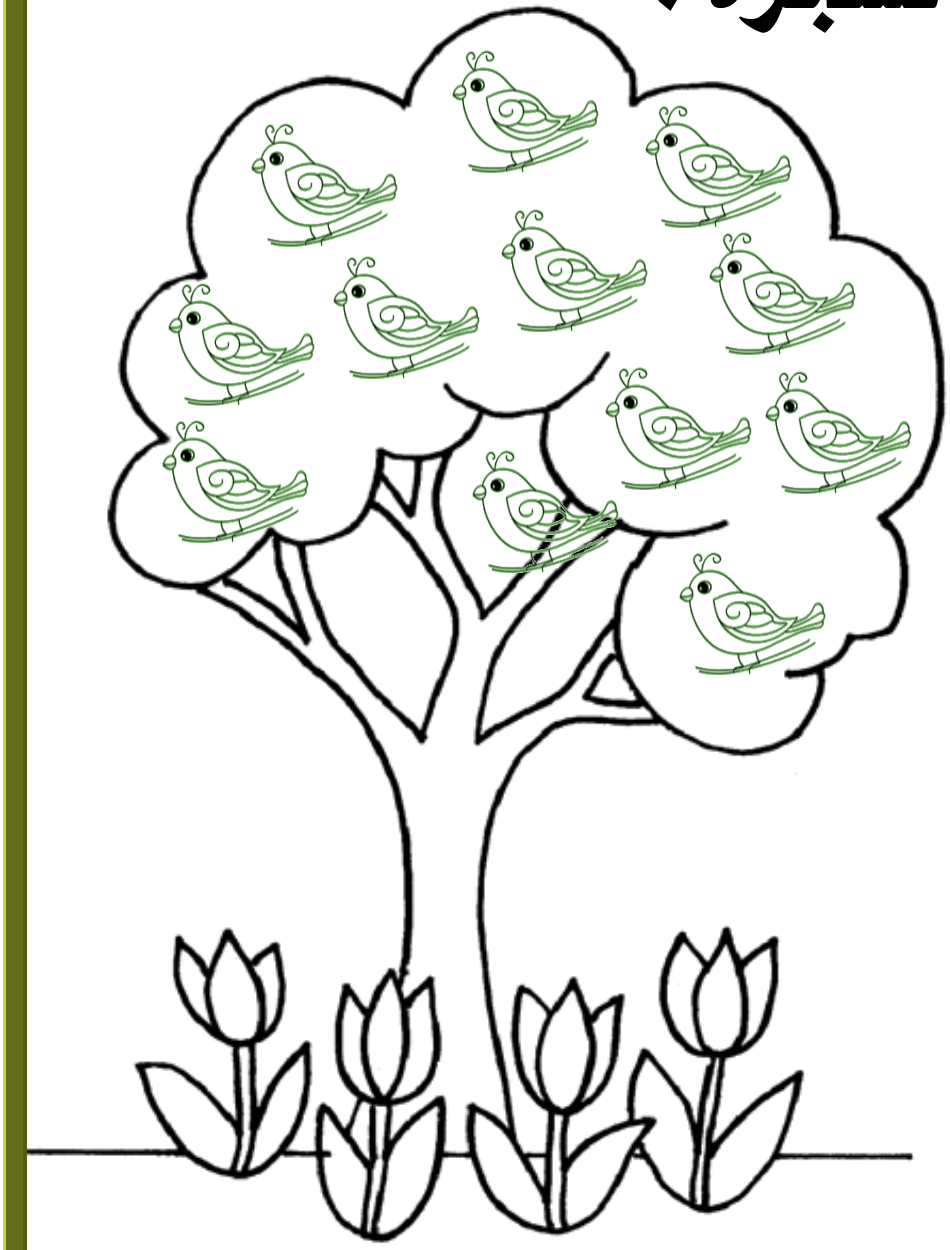

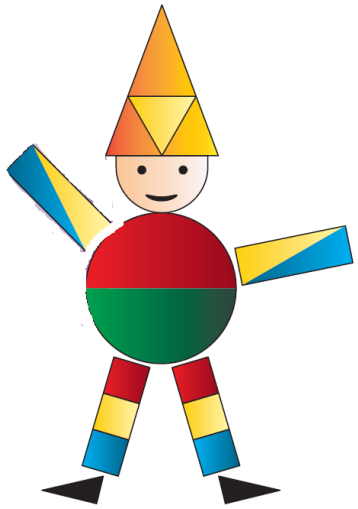

مجموعة من العصافير تقف على الشجرة ،

طار نصف عدد العصافير .

فكم عدد العصافير التي طارت ؟

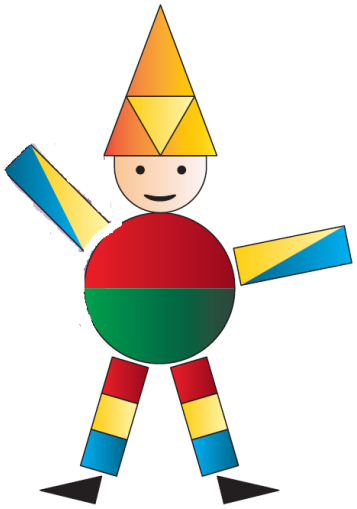

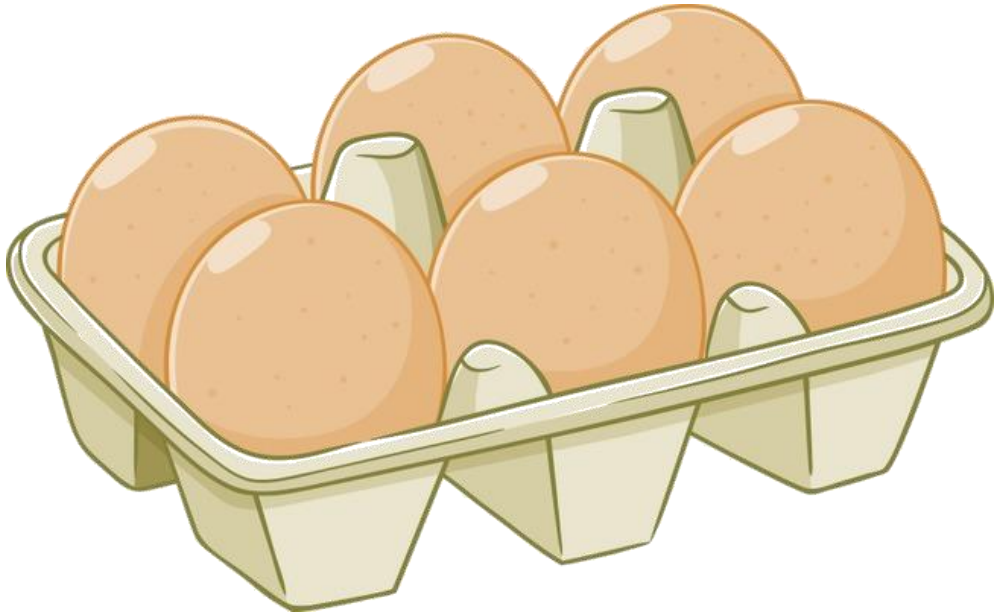

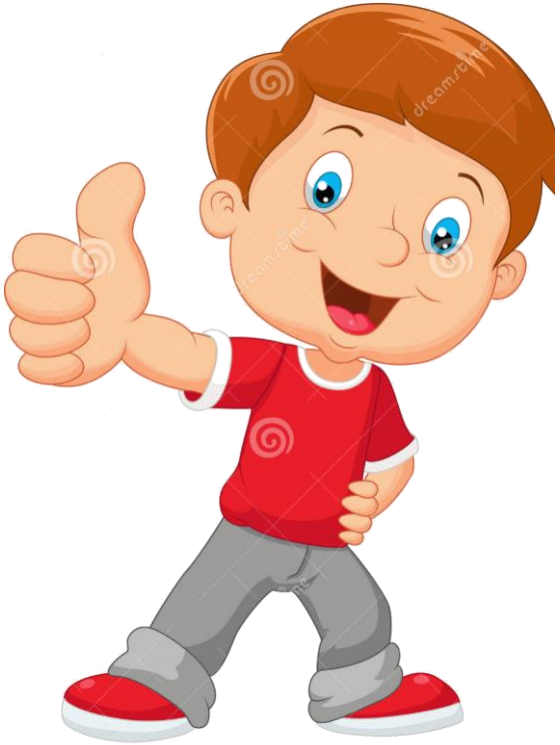

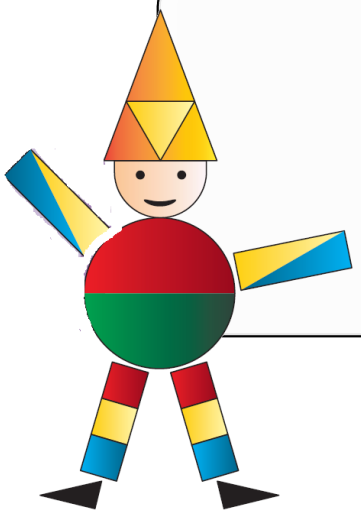

طلبت أمي أن أحضر لها نصف عدد البيض

فأحضرت ٤ بيضات ، هل توافقه الرأي ؟ وضح ذلك

• المثلث ، المثلثان

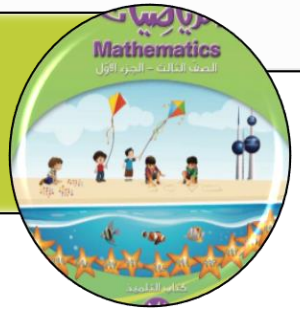

بند (٦-٣)

حوط الشكل الذي يمثل الجزء الملون منه ثلثاً

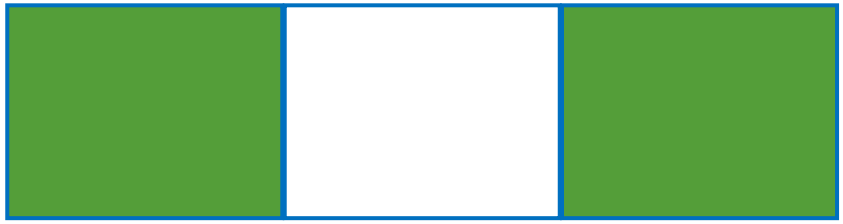

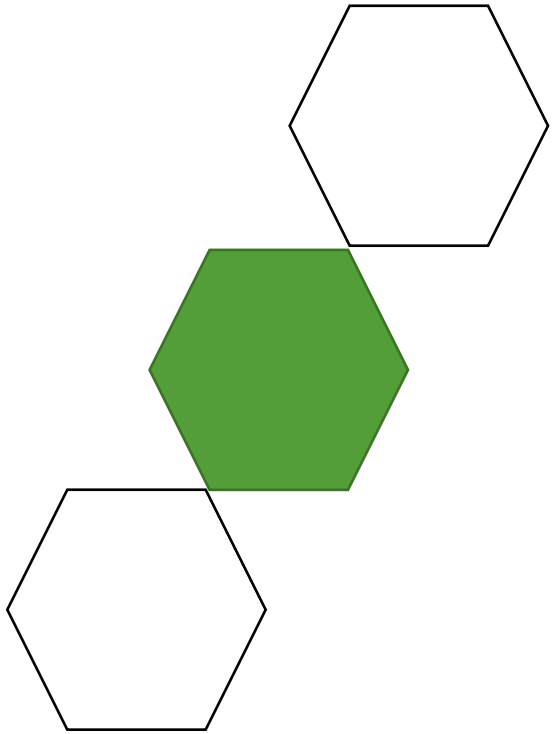

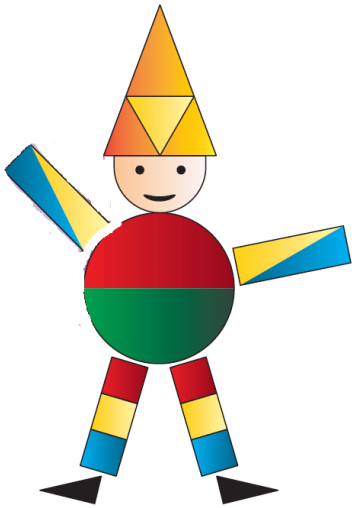

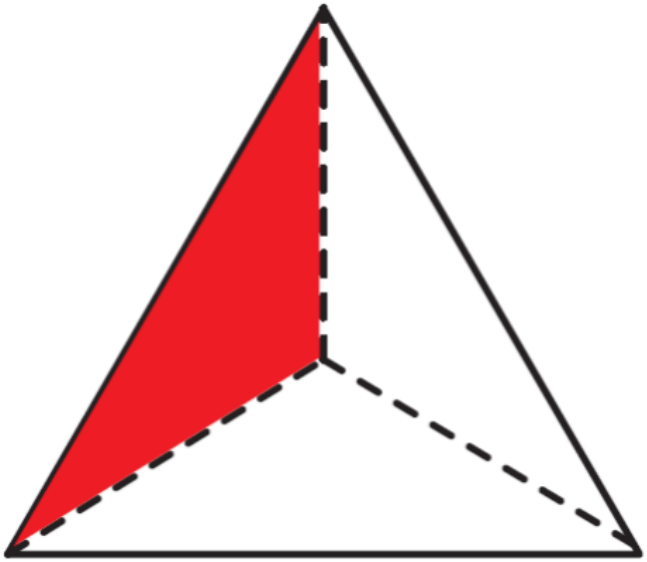

حوط الشكل الذي يمثل الجزء الملون منه ثلثين

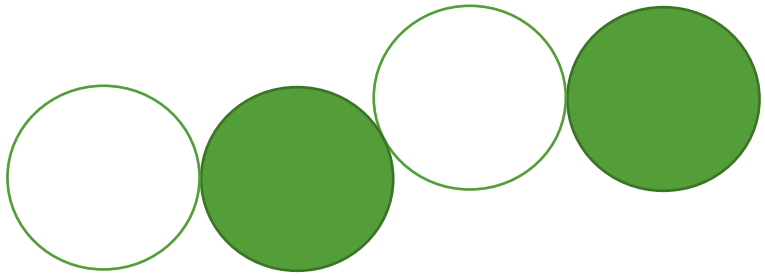

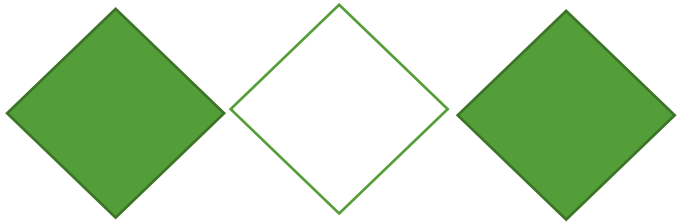

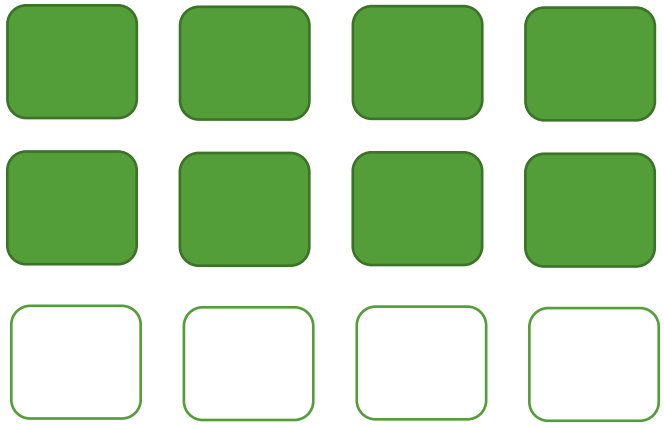

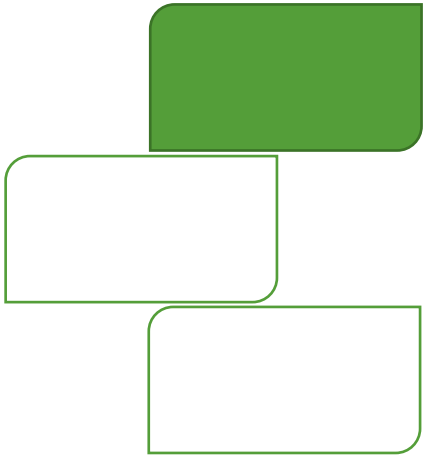

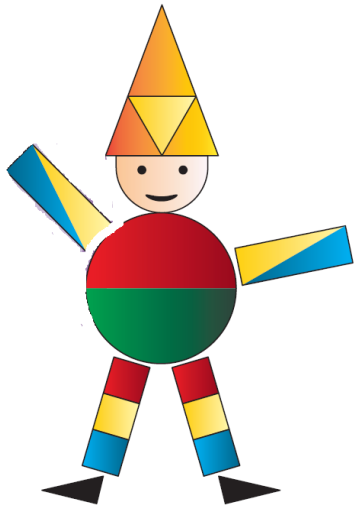

لون ما يمثل الثلث

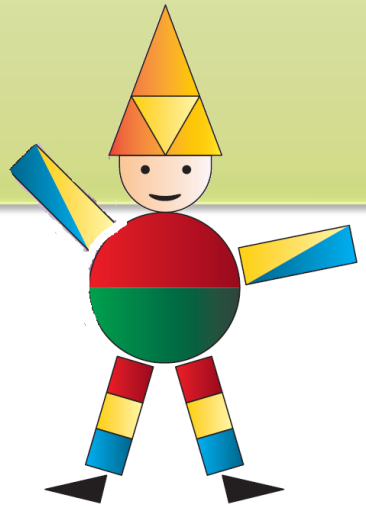

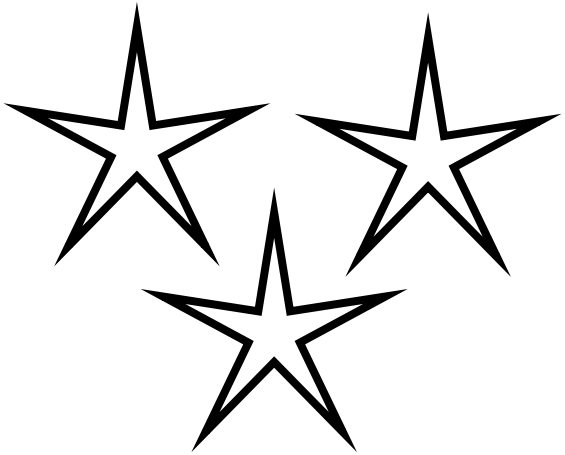

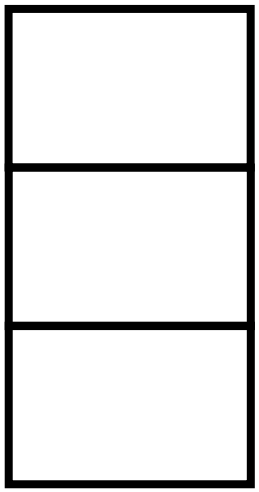

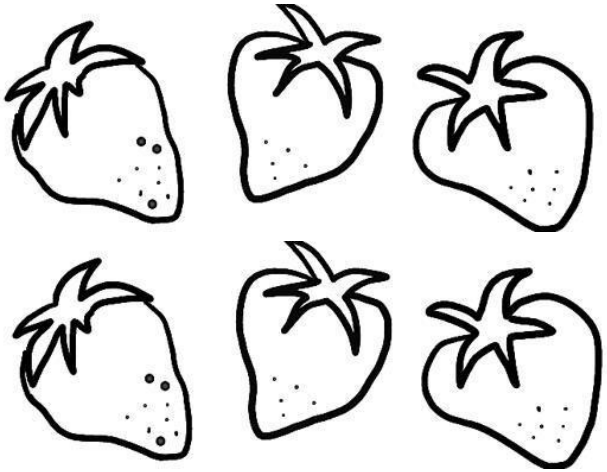

لون ما يمثل الثلثين

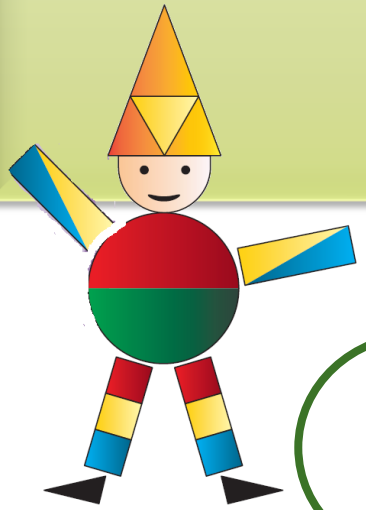

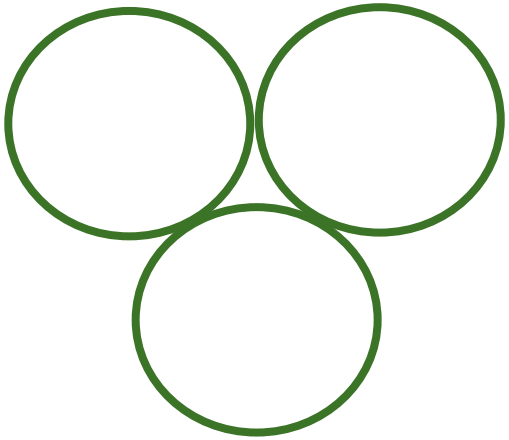

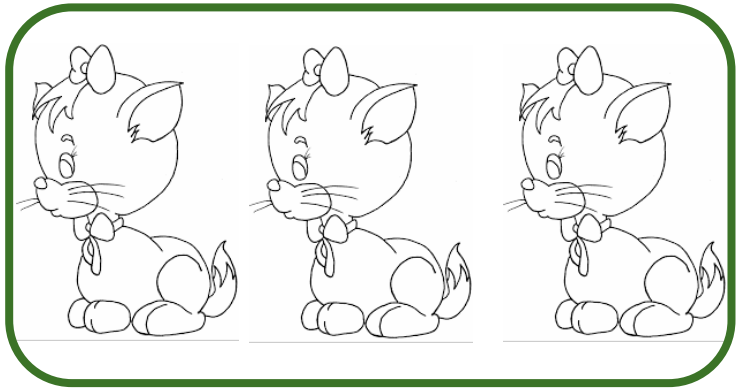

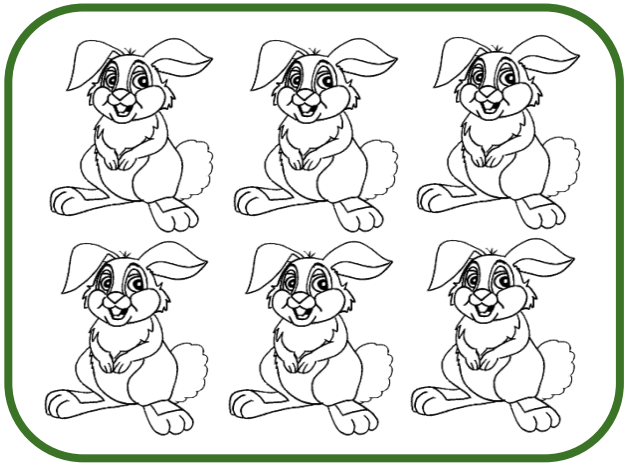

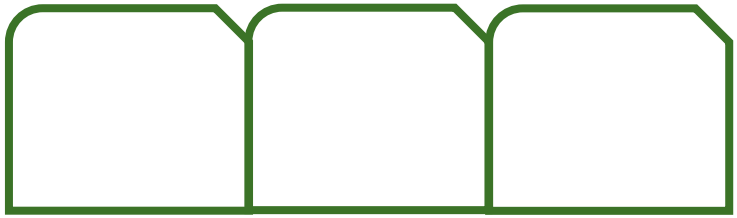

صل كل شكل بالكلمة المناسبة

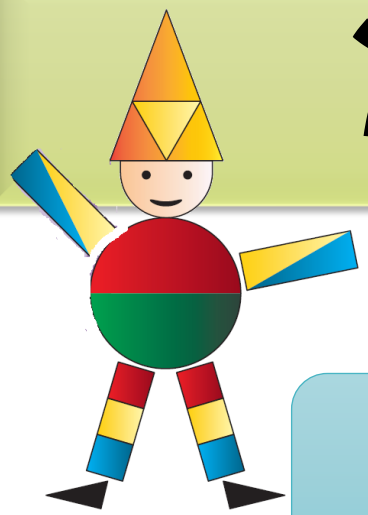

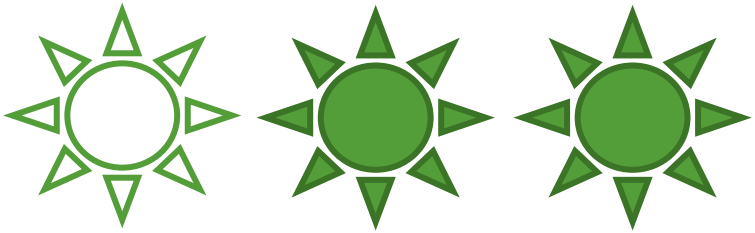

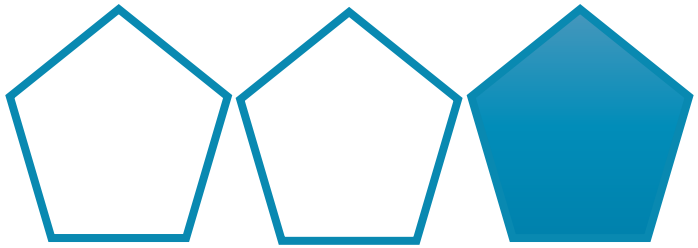

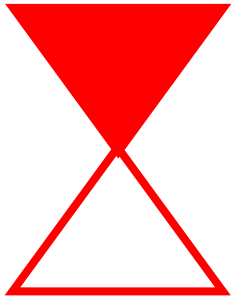

نصف

ثلثان

ثلث

• المربع ، المربعان ، و الثلاثة أرباع

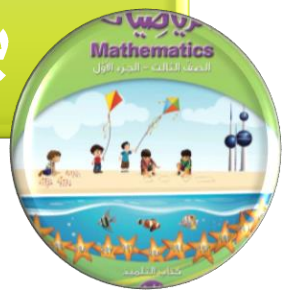

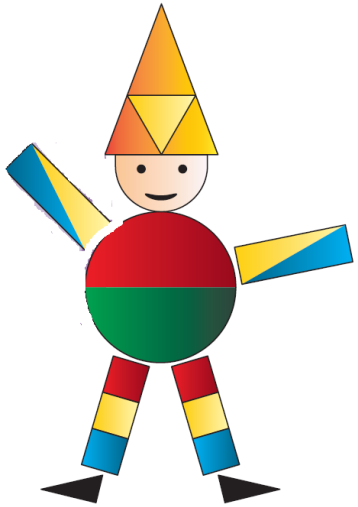

بند (٦-٤)

حوط ما يمثل الربع

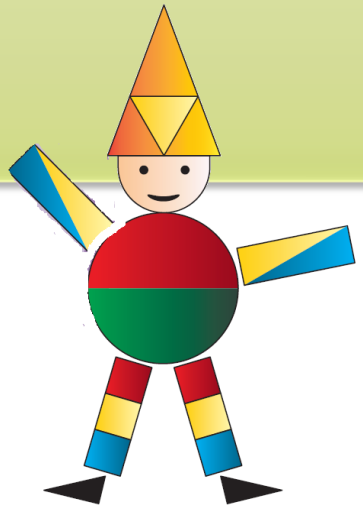

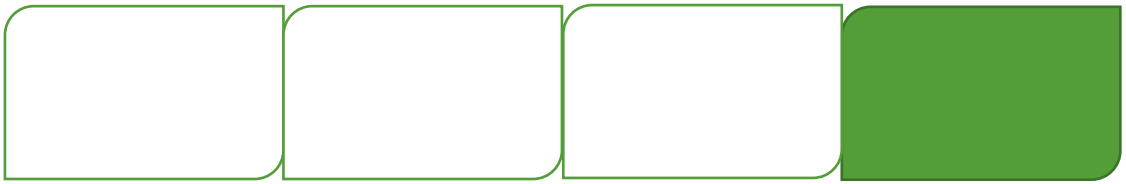

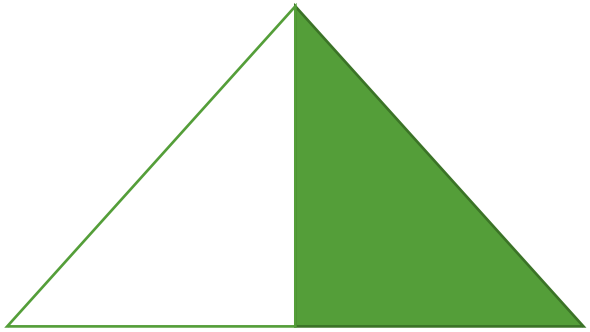

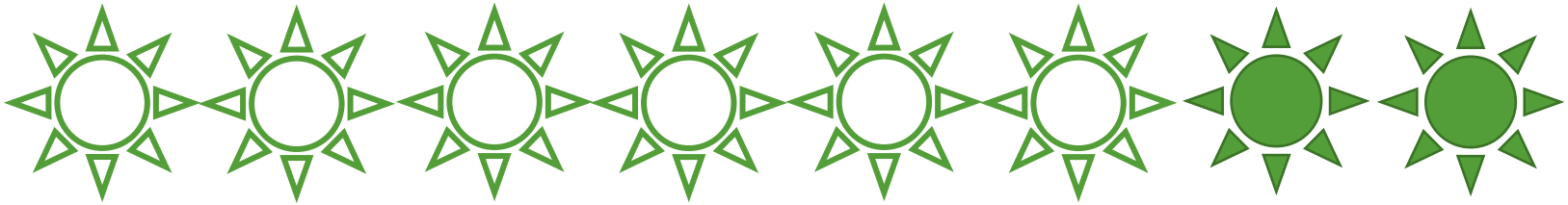

لون ما يمثل الربعين

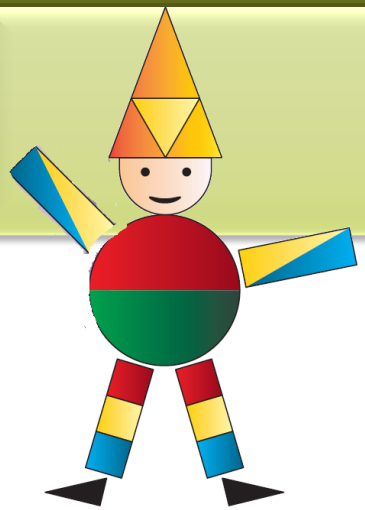

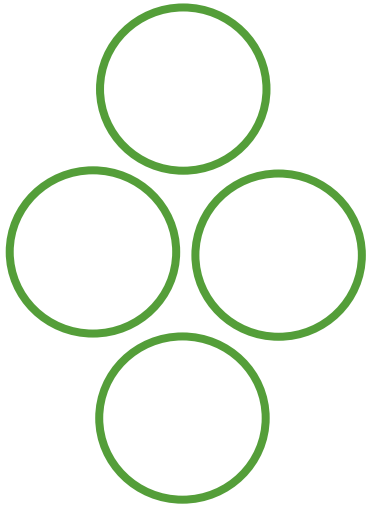

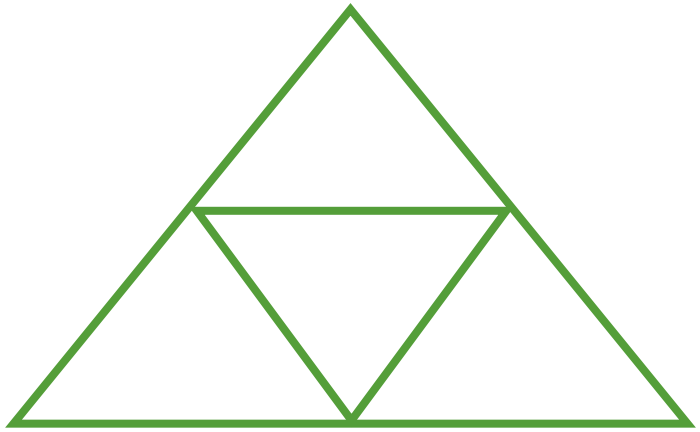

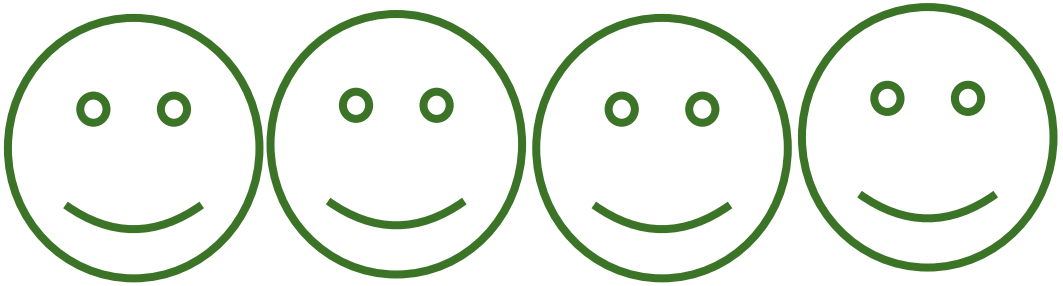

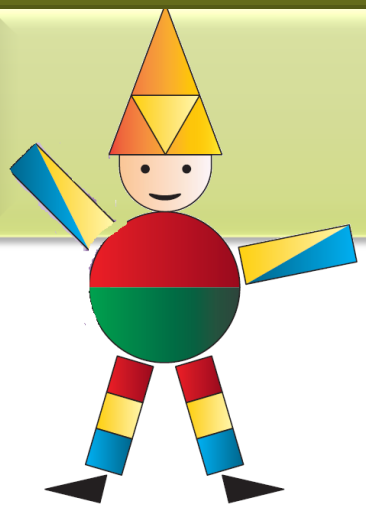

حوط ما يمثل ثلاثة أرباع

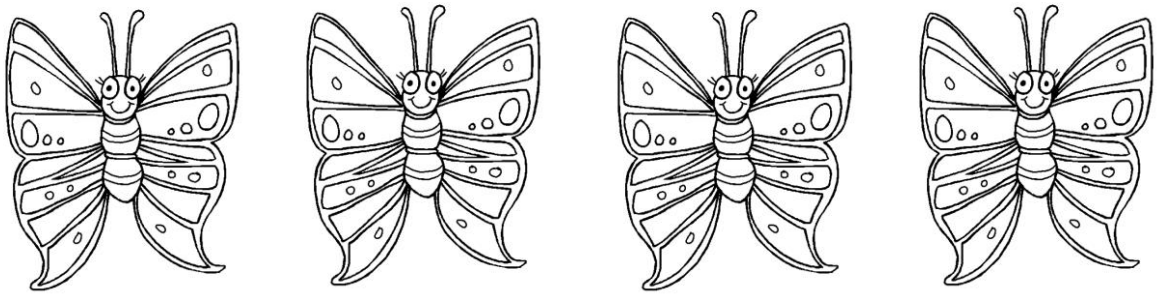

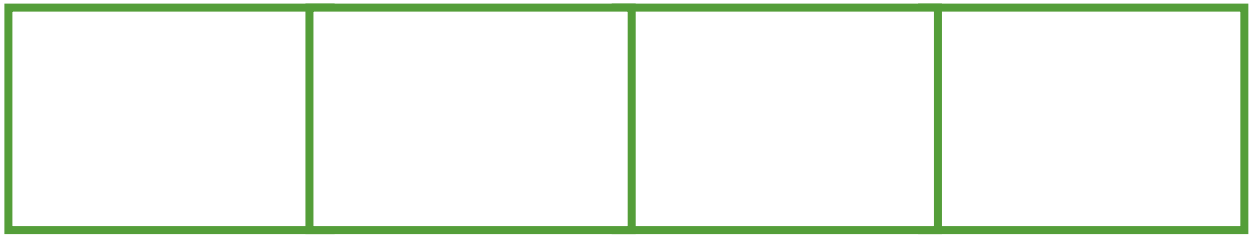

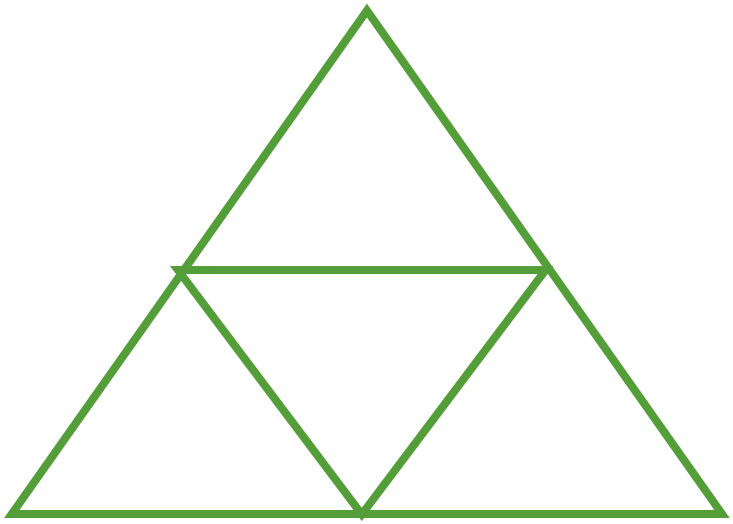

صل كل شكل بالكلمة المناسبة

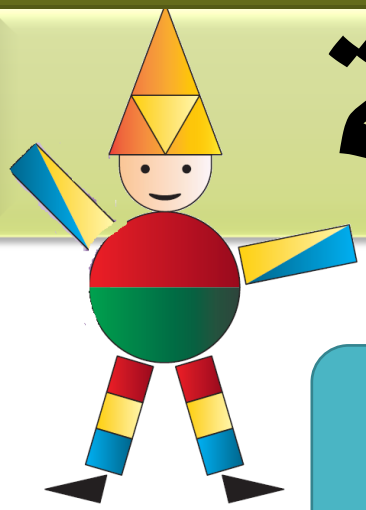

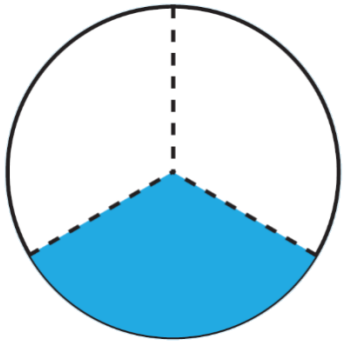

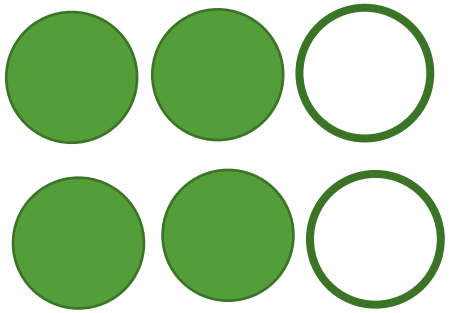

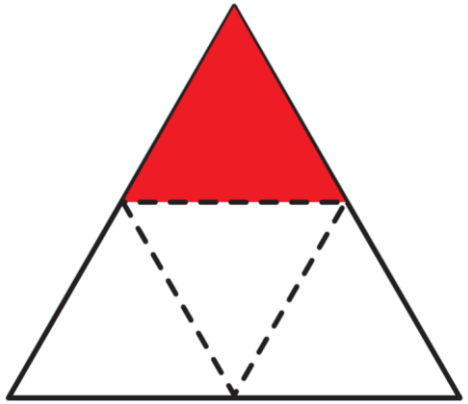

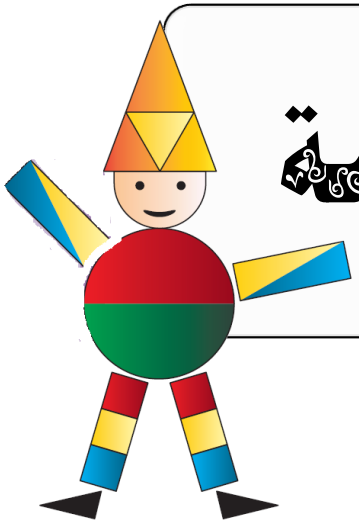

نصف

ربعين

ثلثان

ربع

• مراجعة الوحدة السادسة

بند(٦-٥)

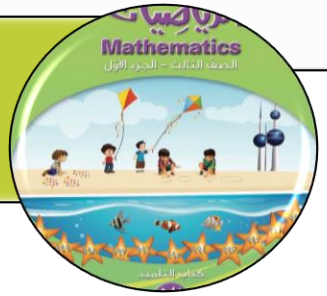

اختر الإجابة الصحيحة بوضع

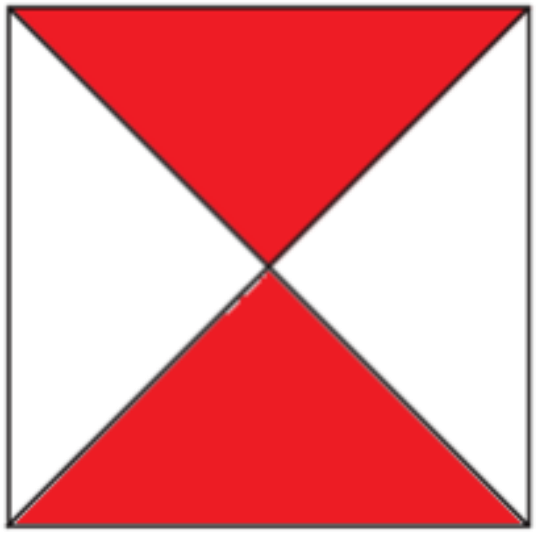

الأجزاء الملونة في الشكل تمثل :

ربعين

ثلثين

ثلاثة أرباع

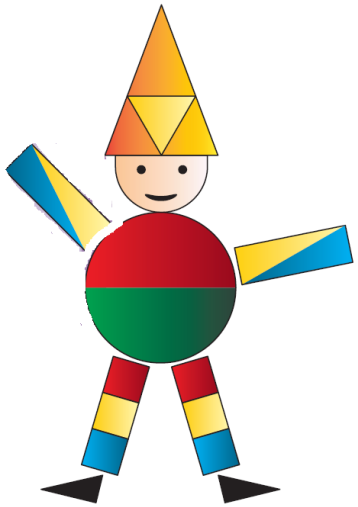

اختر الإجابة الصحيحة بوضع

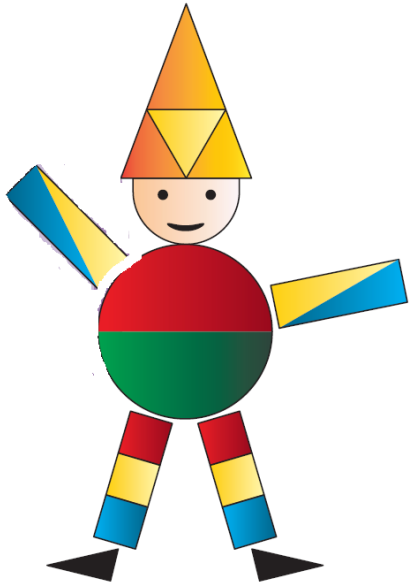

جزآن من ٣ أجزاء متطابقة يمثل :

ثلثين ○

ثلث ○

ثلاثة أرباع ○

اختر الإجابة الصحيحة بوضع

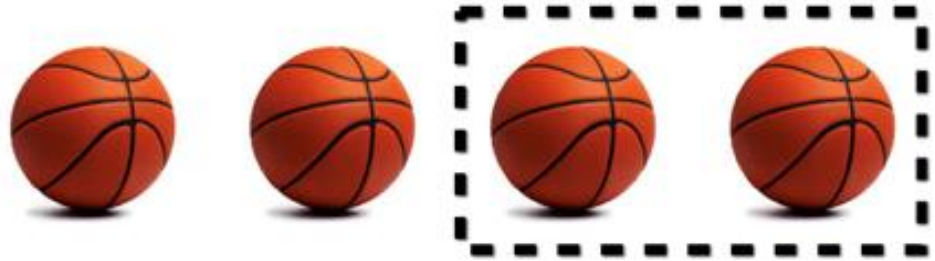

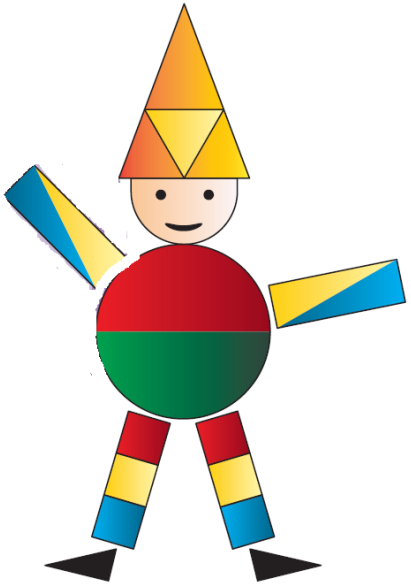

الجزء المحوط يمثل :

ربع

ثلث

ربعين

اختر الإجابة الصحيحة بوضع ✓

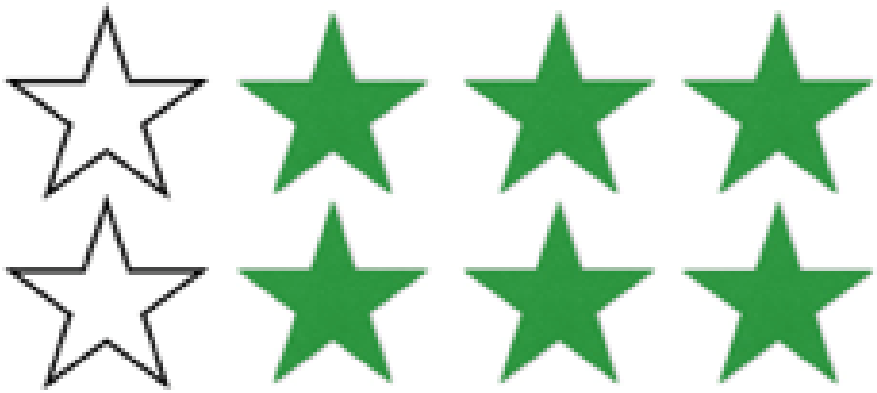

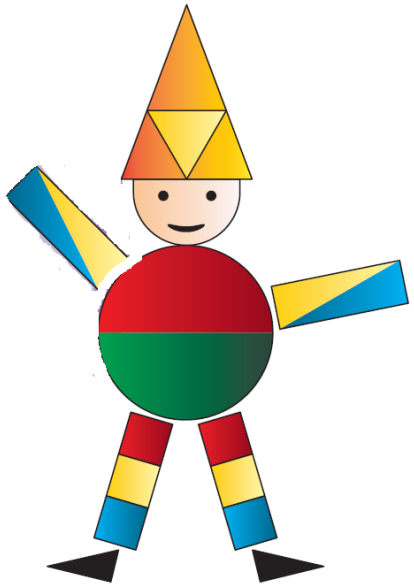

الجزء الملون يمثل :

ثلثين ○

ربعين ○

ثلاثة أرباع ○

لون نصف الأسماك

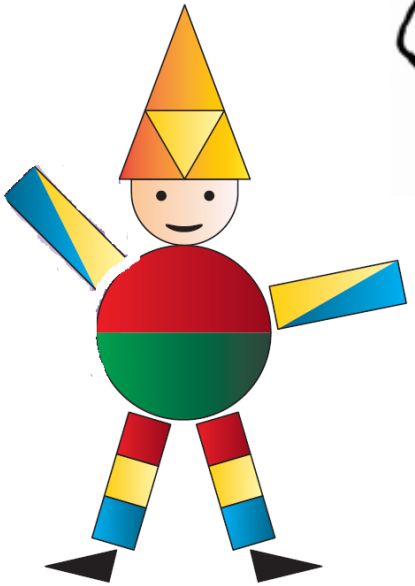

لون ثلثين السيارات

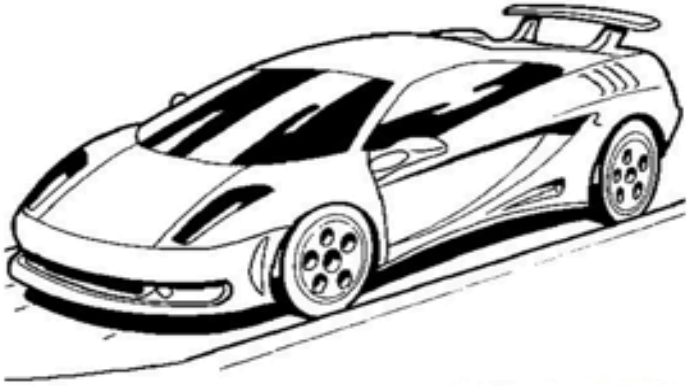

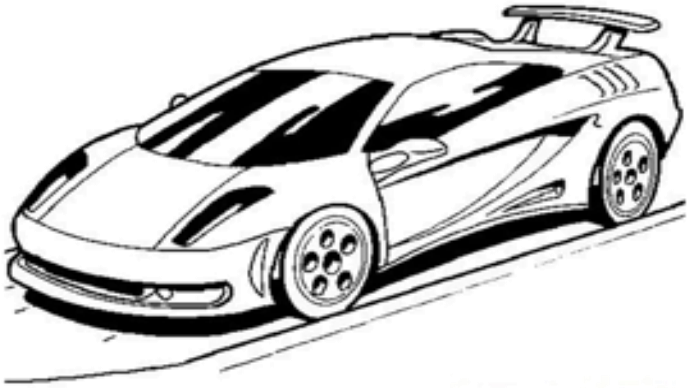

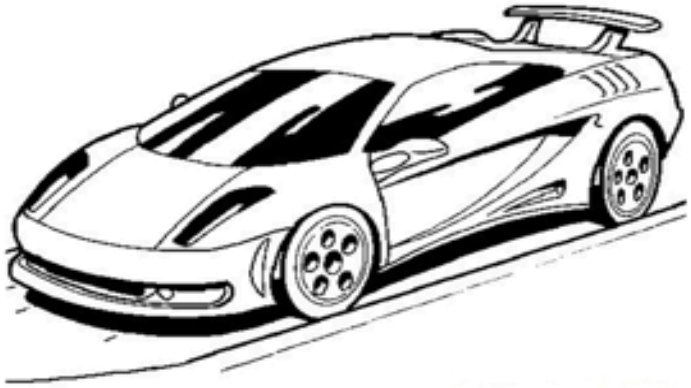

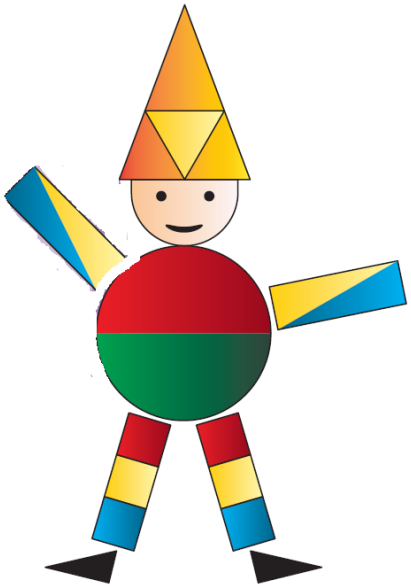

أكمل

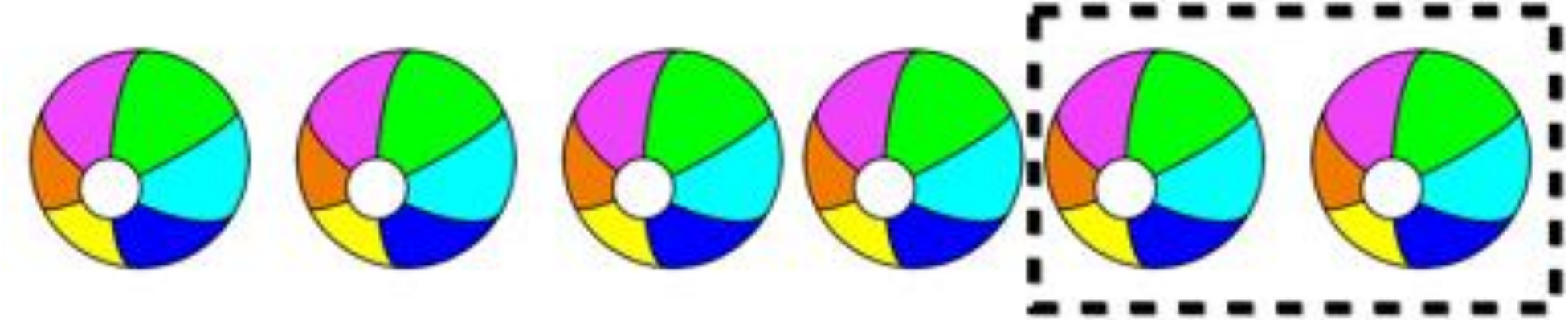

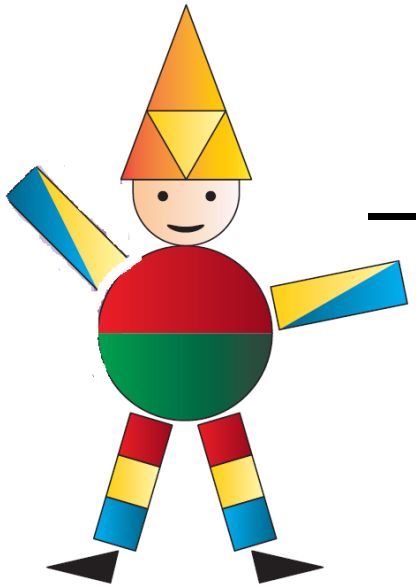

عدد الكرات المحوطة _____

من _____كرات .

أكمل

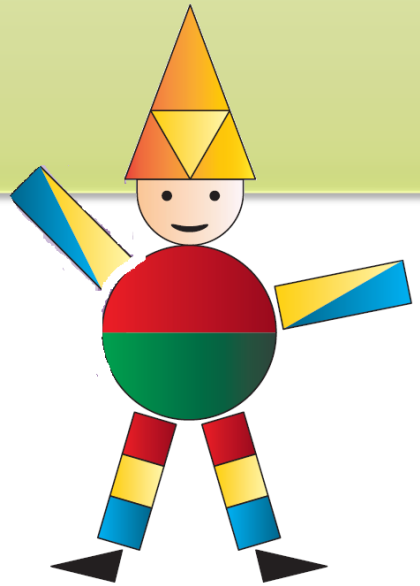

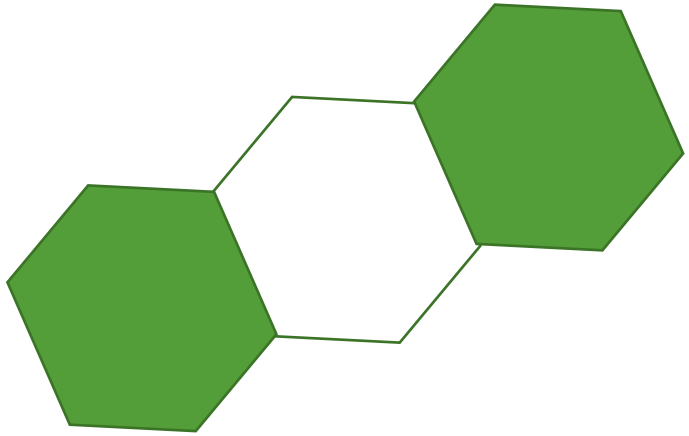

عدد الأجزاء الملونة _____

من _____ أجزاء متطابقة .

حوط الشكل المقسم لأجزاء متطابقة

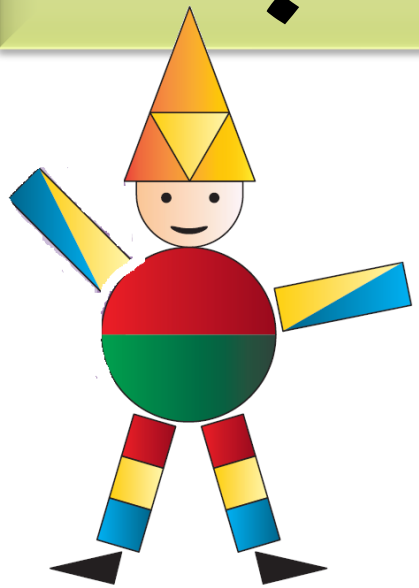

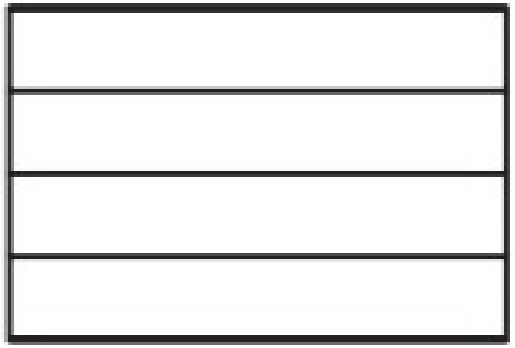

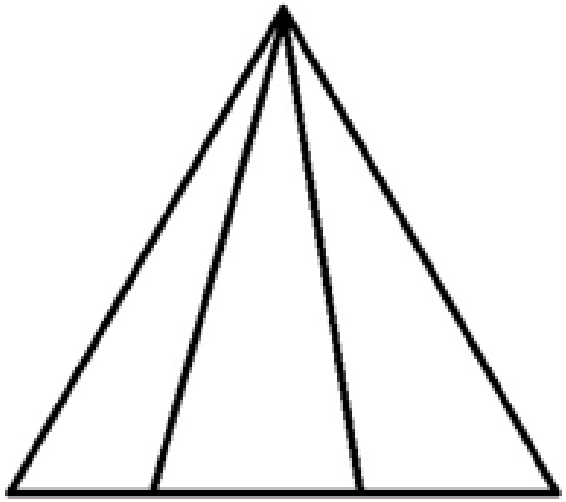

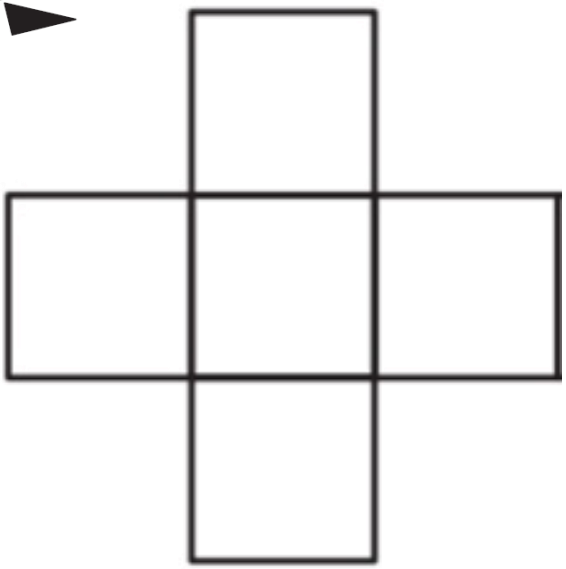

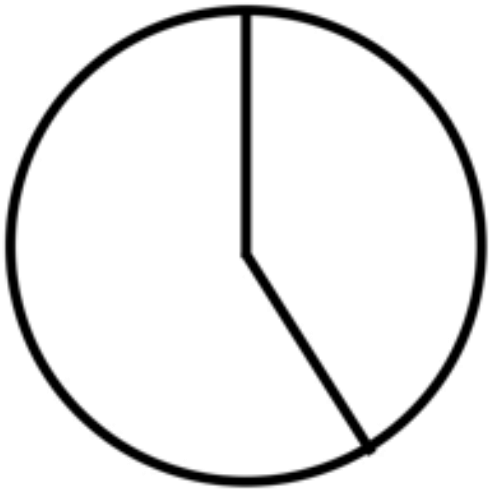

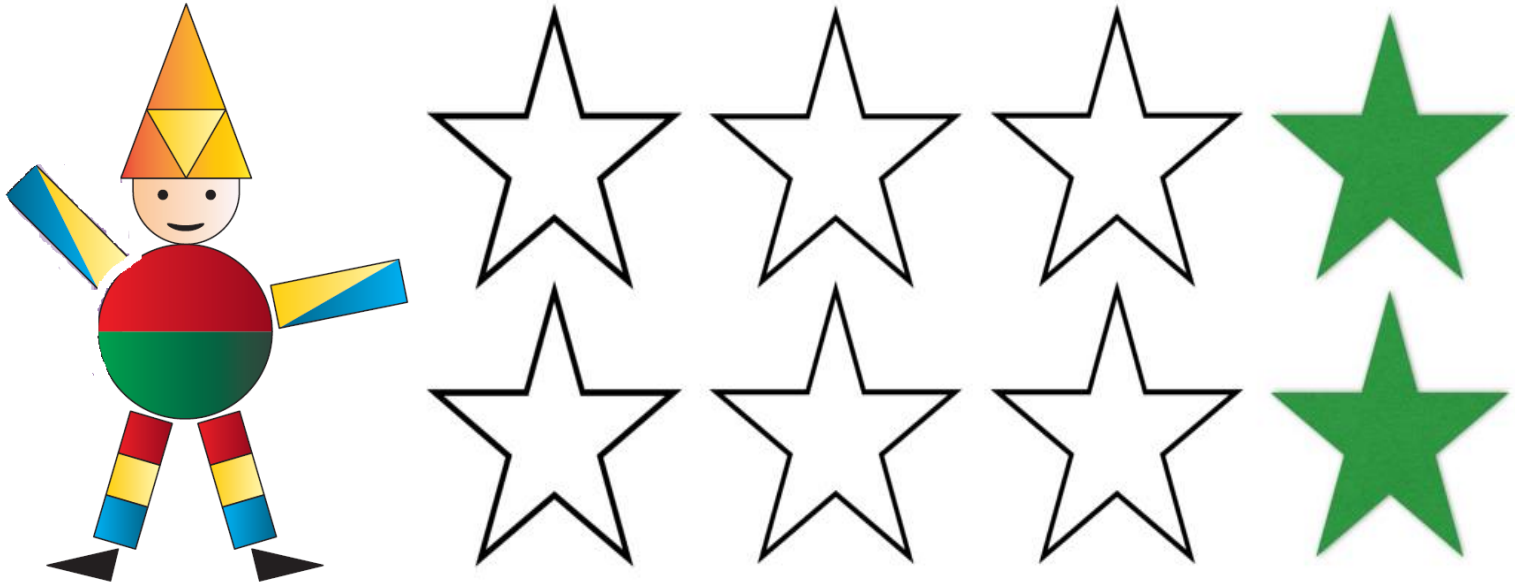

يقول محمد أنه لون ربع عدد النجوم

هل ما قاله صحيح ، فسر اجابتك